PATTERN

Pour chaque pattern, suivre les questions suivantes
Dessiner l'étape 5 du pattern.
Quelle sera l'aire du pattern à l'étape 100 ?
Donner une formule permettant de calculer rapidement l'aire du pattern à n'importe quelle étape.

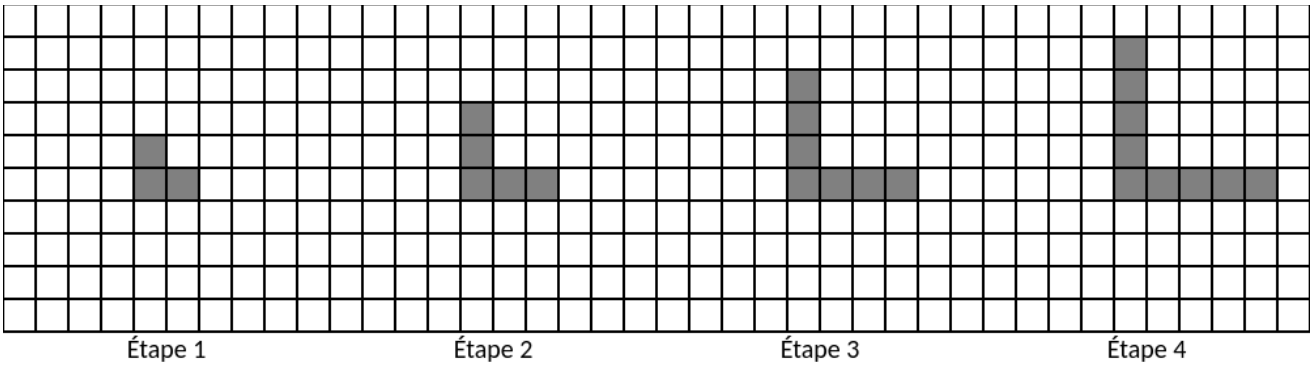

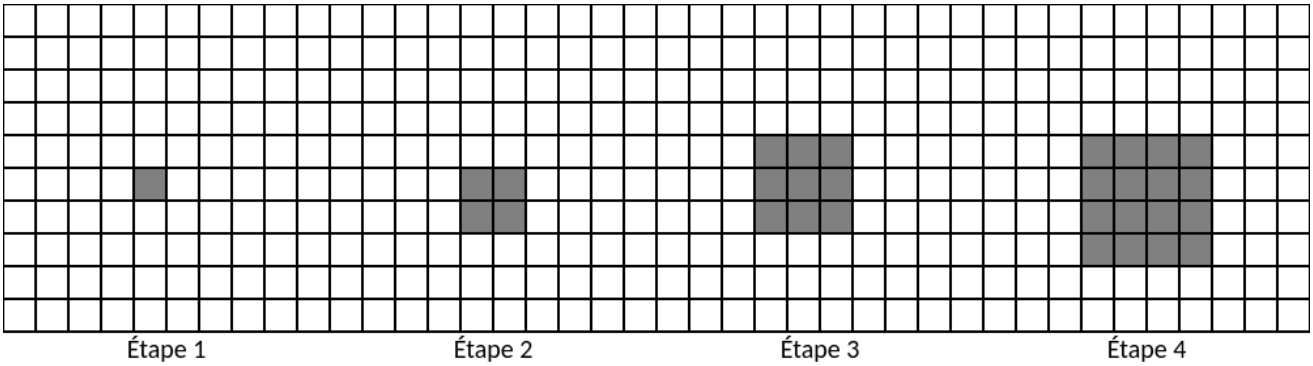

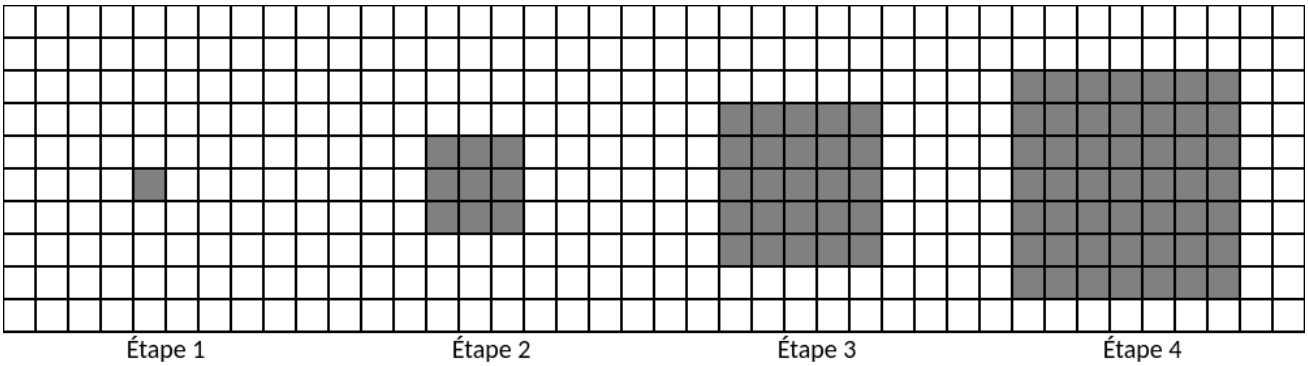

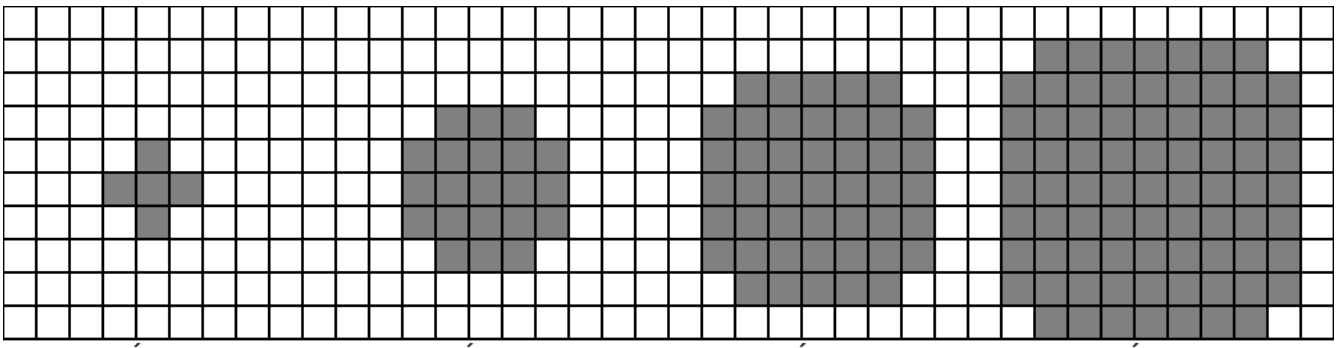

Étape 1 Étape 2 Étape 3 Étape 4

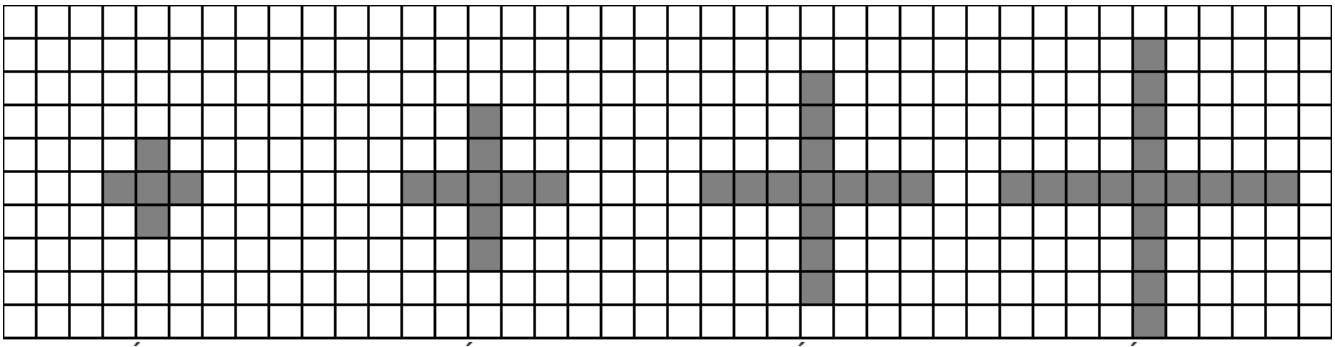

Étape 1 Étape 2 Étape 3 Étape 4

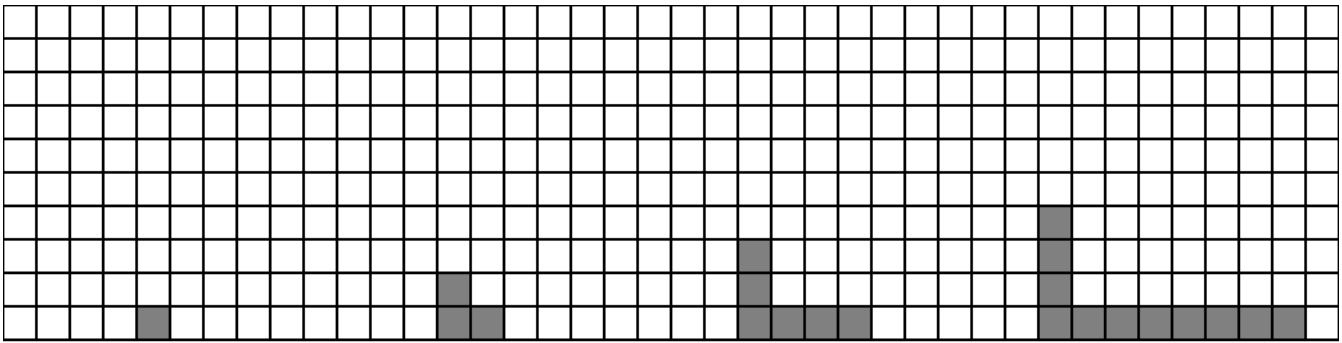

Étape 1 Étape 2 Étape 3 Étape 4