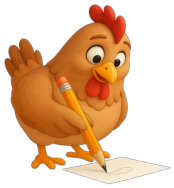

Défi 1

(feuille pour les 6e 1/1)

Nom **Prénom** **Classe**

Consigne :

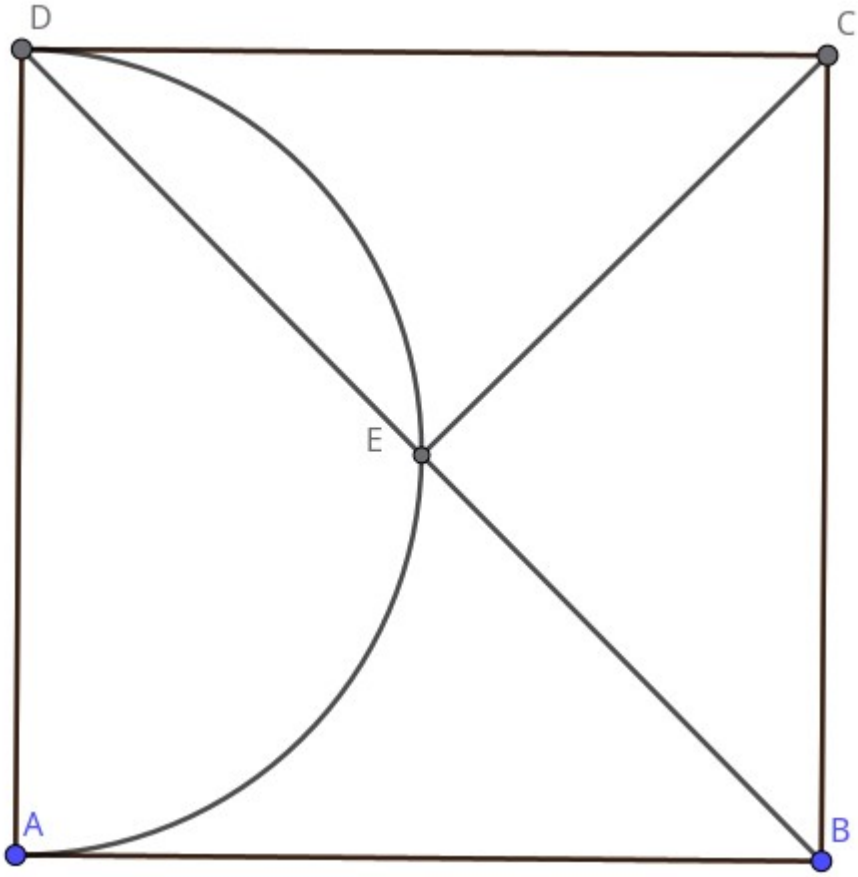

Voici une figure,
tu vas devoir écrire un programme de construction pour que les élèves de CM2 puissent construire exactement cette figure dans un carré de 10 cm de côté.

Défi 1

(feuille pour les CM2 1/2)

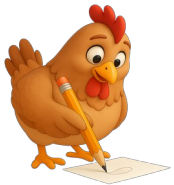

6e	CM2
Nom **prénom** **Classe**	**Nom** **prénom** **Ecole**

Programme de construction :

……

……

……

……

……

……

……

……

……

……

……

……

……

……

……

……

……

……

Défi 1

(feuille pour les CM2 2/2)

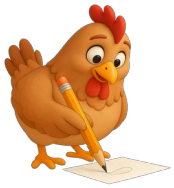

Essai 1 :

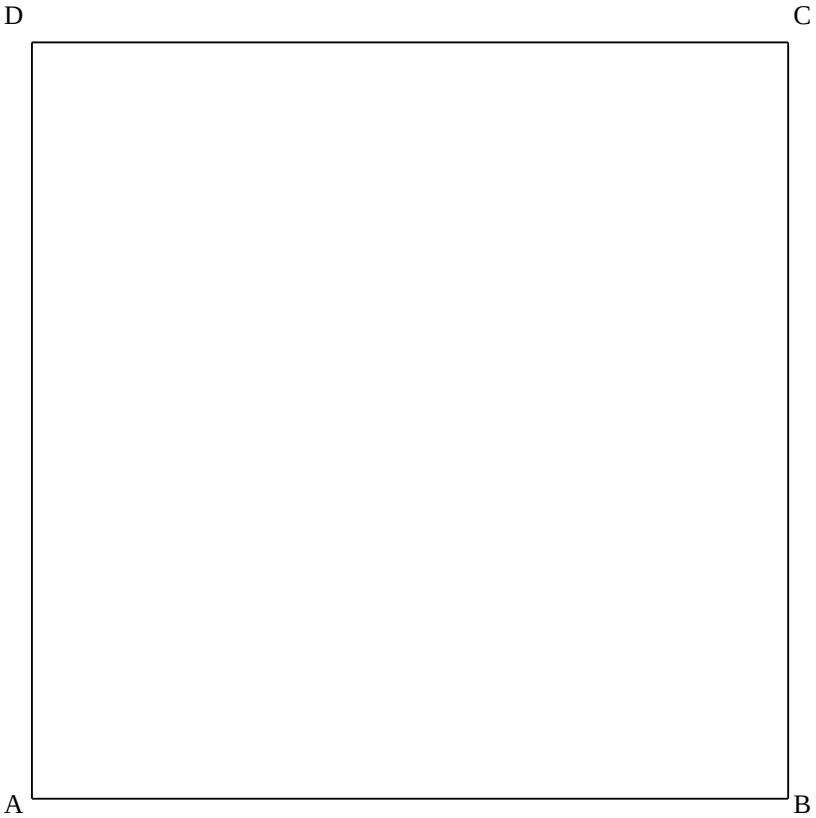

Essai 2 :

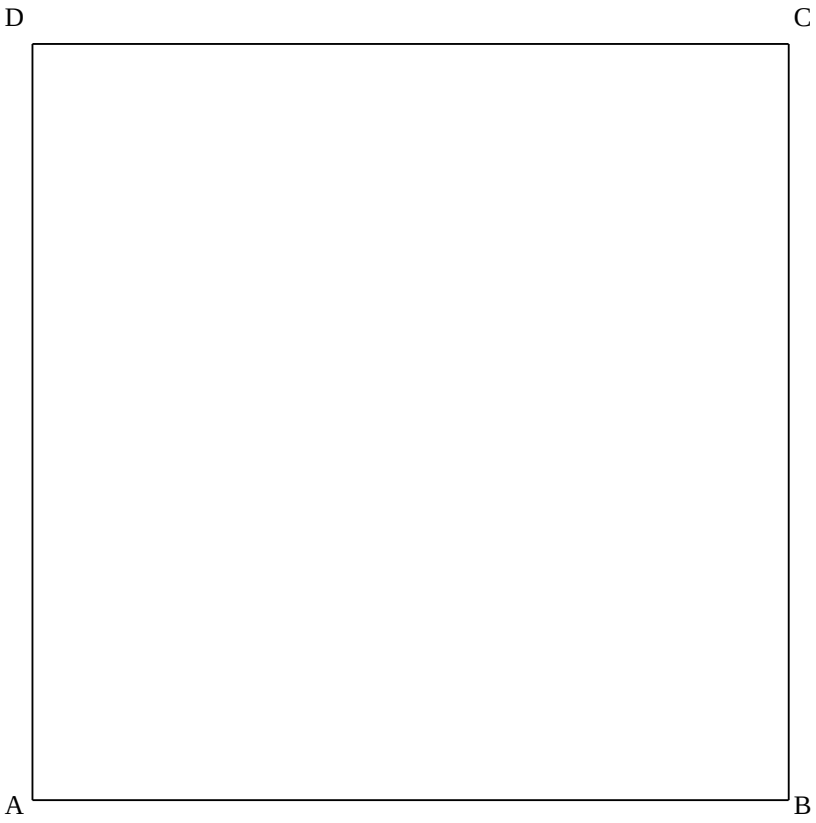

Défi 2

(feuille pour les 6e 1/1)

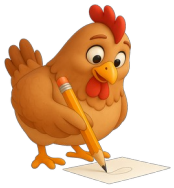

Nom **Prénom**

Classe

Consigne :

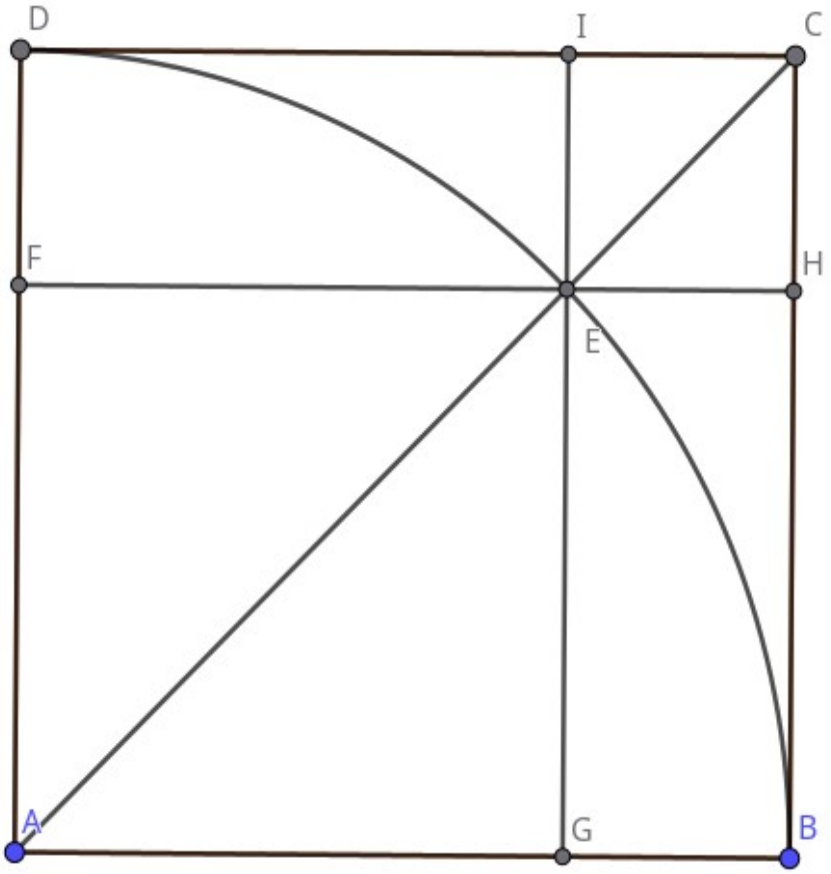

Voici une figure,

tu vas devoir écrire un programme de construction pour que les élèves de CM2 puissent construire exactement cette figure dans un carré de 10 cm de côté.

Défi 2

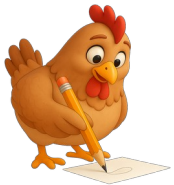

(feuille pour les CM2 1/2)

6e	CM2
Nom **prénom** **Classe**	**Nom** **prénom** **Ecole**

Programme de construction :

……

……

……

……

……

……

……

……

……

……

……

……

……

……

……

……

……

……

……

Défi 2

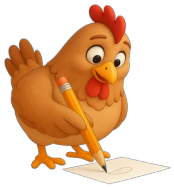

(feuille pour les CM2 2/2)

Essai 1 :

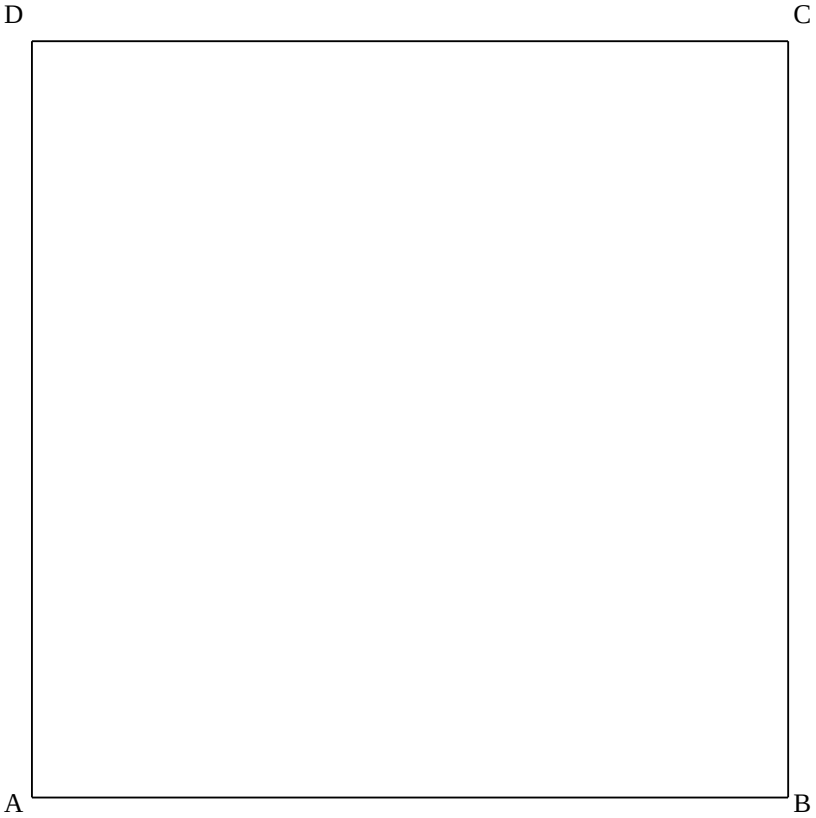

Essai 2 :

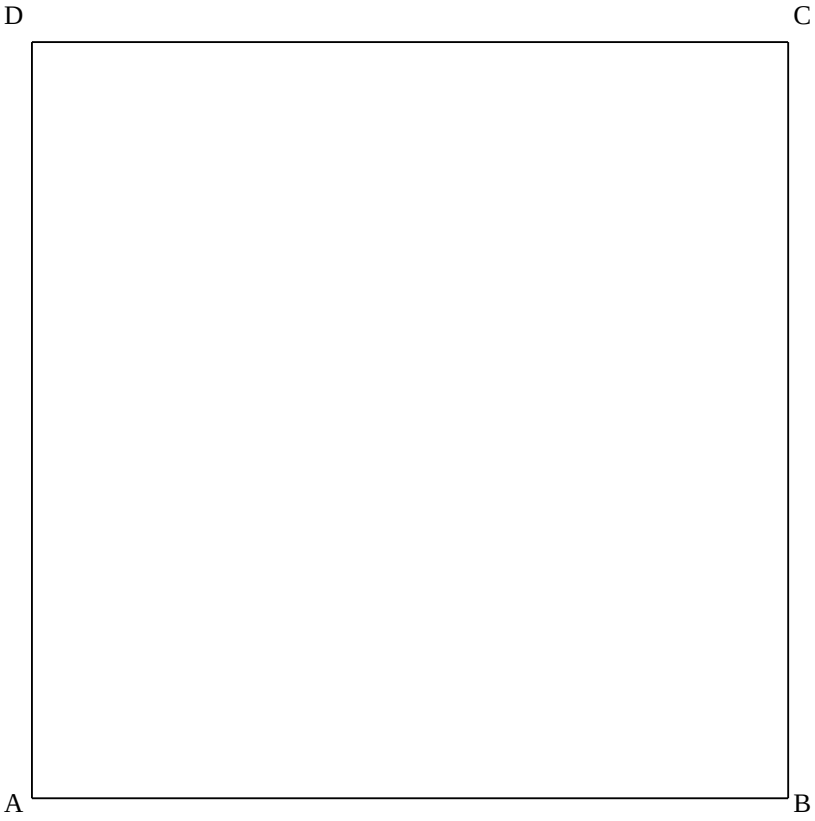

Défi 3

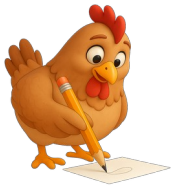

(feuille pour les 6e 1/1)

Nom **Prénom**

Classe

Consigne :

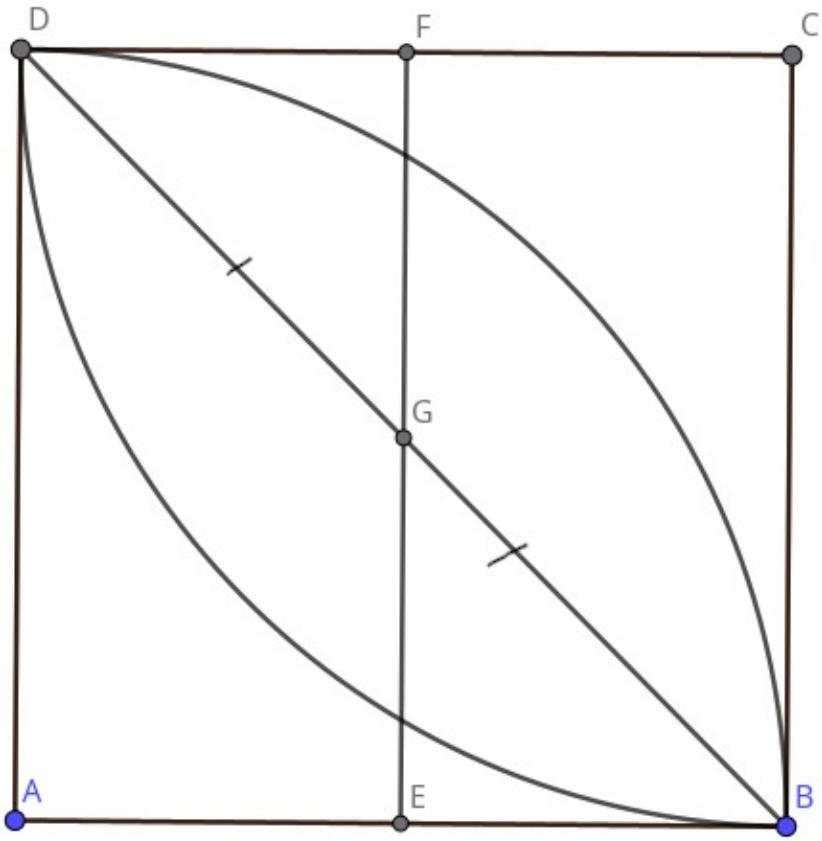

Voici une figure,

tu vas devoir écrire un programme de construction pour que les élèves de CM2 puissent construire exactement cette figure dans un carré de 10 cm de côté.

Défi 3

(feuille pour les CM2 1/2)

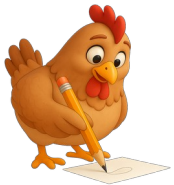

6e	CM2
Nom **prénom** **Classe**	**Nom** **prénom** **Ecole**

Programme de construction :

……

……

……

……

……

……

……

……

……

……

……

……

……

……

……

……

……

……

……

Défi 3

(feuille pour les CM2 2/2)

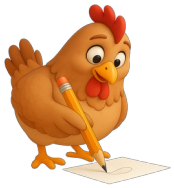

Essai 1 :

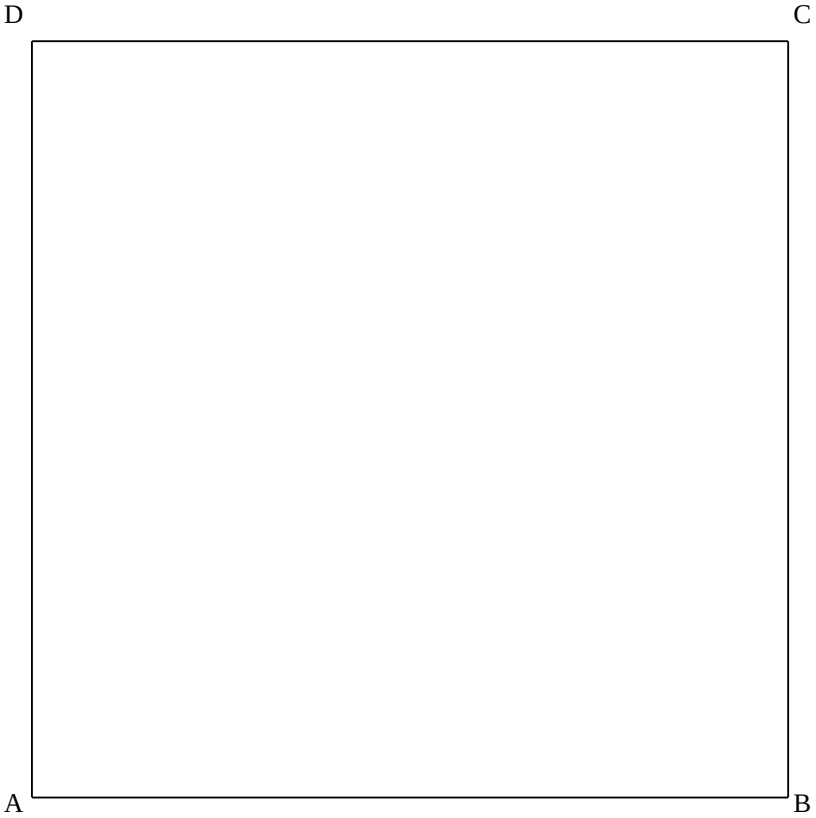

Essai 2 :

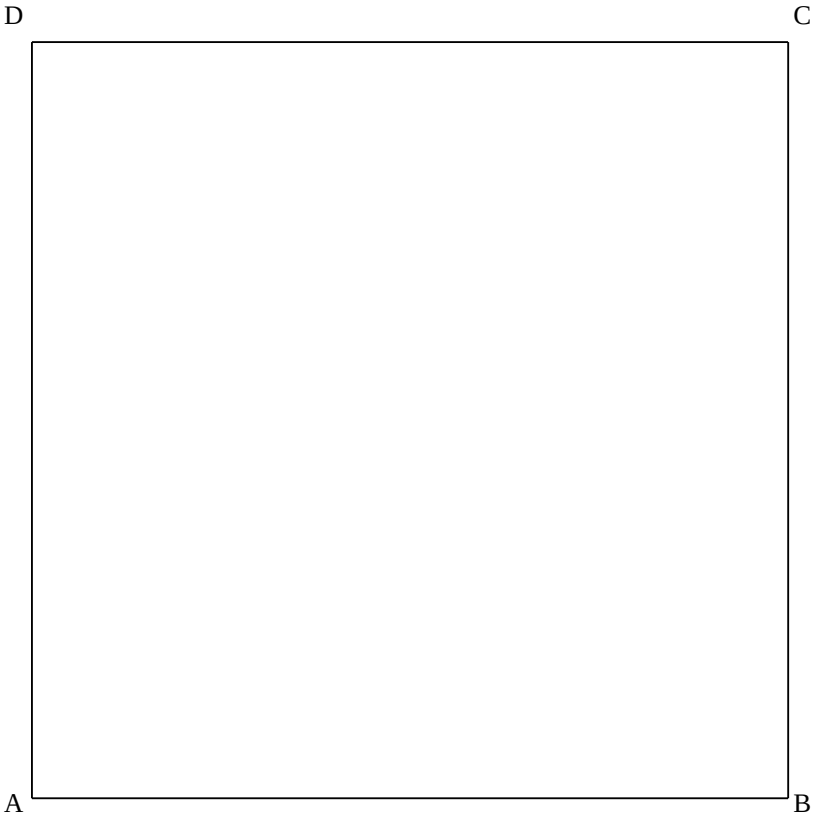

Défi 4

(feuille pour les 6e 1/1)

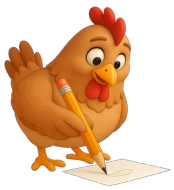

Nom **Prénom**

Classe

Consigne :

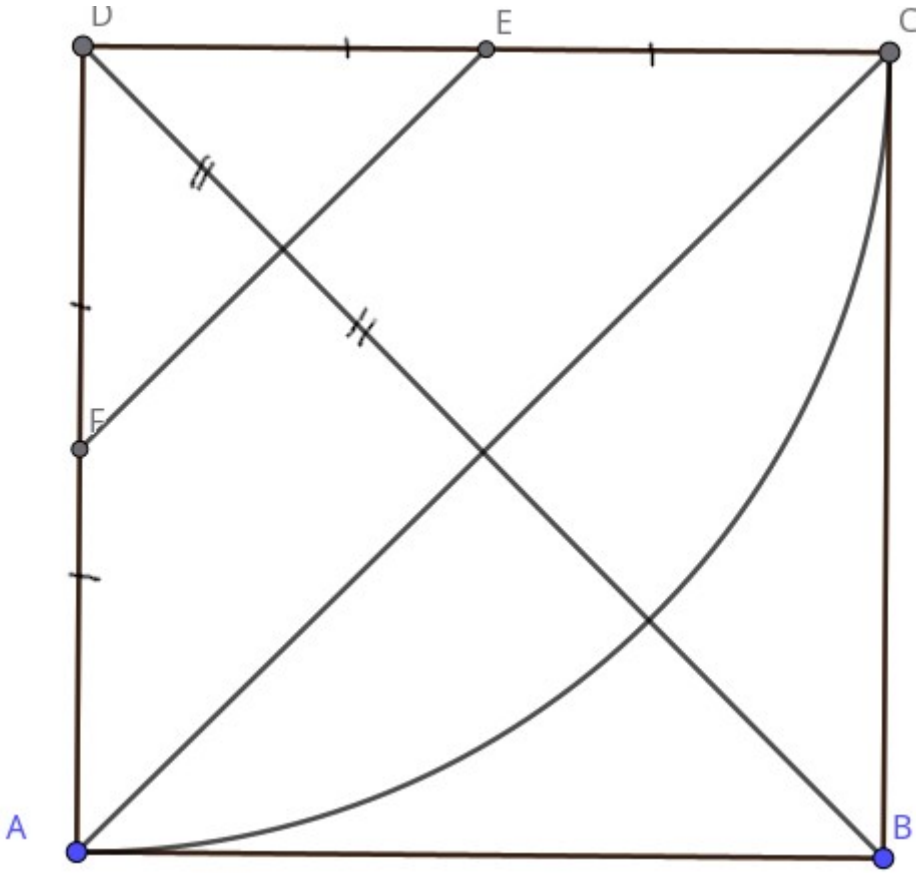

Voici une figure,

tu vas devoir écrire un programme de construction pour que les élèves de CM2 puissent construire exactement cette figure dans un carré de 10 cm de côté.

Défi 4

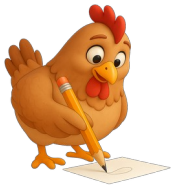

(feuille pour les CM2 1/2)

6e	CM2
Nom **prénom** **Classe**	**Nom** **prénom** **Ecole**

Programme de construction :

……

……

……

……

……

……

……

……

……

……

……

……

……

……

……

……

……

……

Défi 4

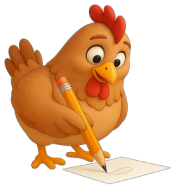

(feuille pour les CM2 2/2)

Essai 1 :

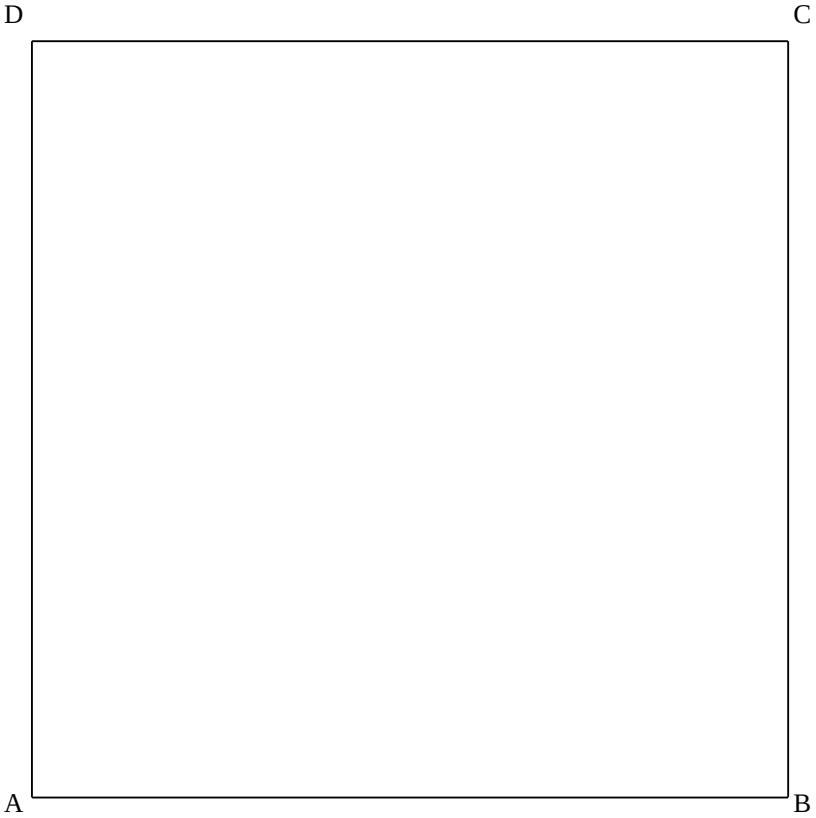

Essai 2 :

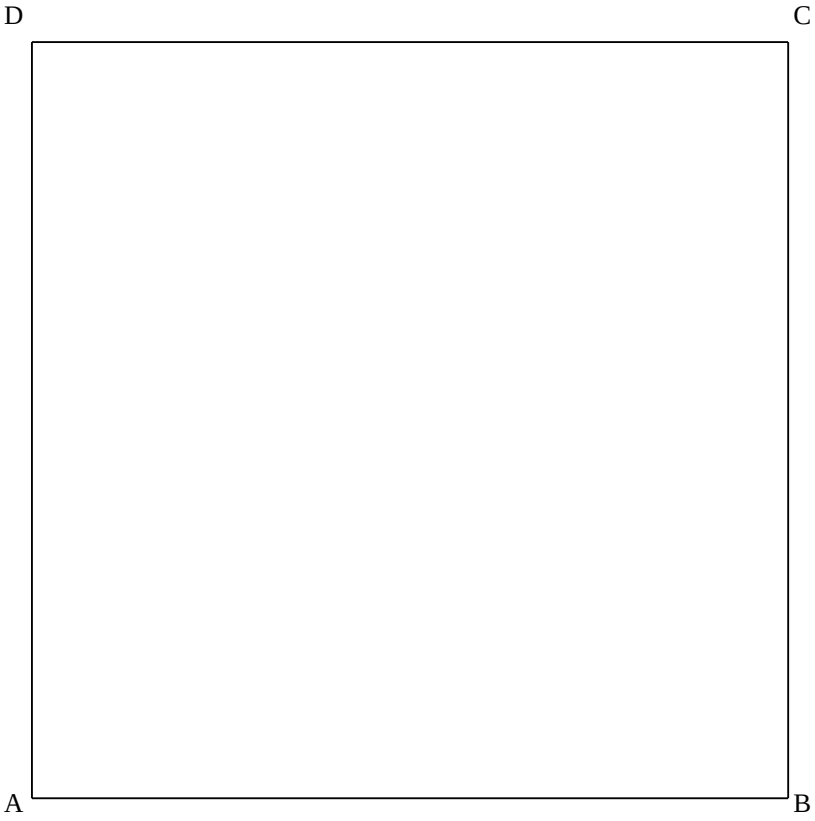

Défi 5

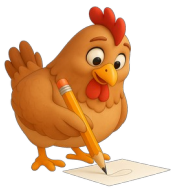

(feuille pour les 6e 1/1)

Nom **Prénom**

Classe

Consigne :

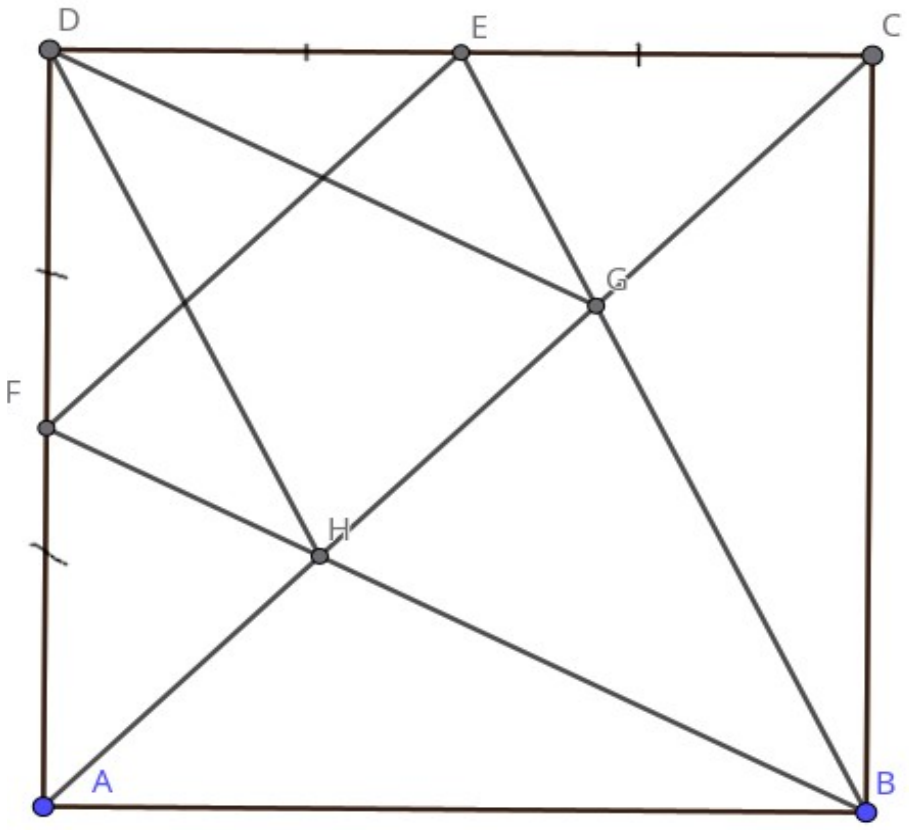

Voici une figure,

tu vas devoir écrire un programme de construction pour que les élèves de CM2 puissent construire exactement cette figure dans un carré de 10 cm de côté.

Défi 5

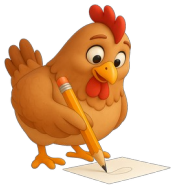

(feuille pour les CM2 1/2)

6e	CM2
Nom **prénom** **Classe**	**Nom** **prénom** **Ecole**

Programme de construction :

……

……

……

……

……

……

……

……

……

……

……

……

……

……

……

……

……

……

Défi 5

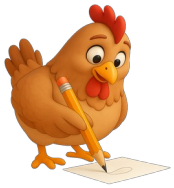

(feuille pour les CM2 2/2)

Essai 1 :

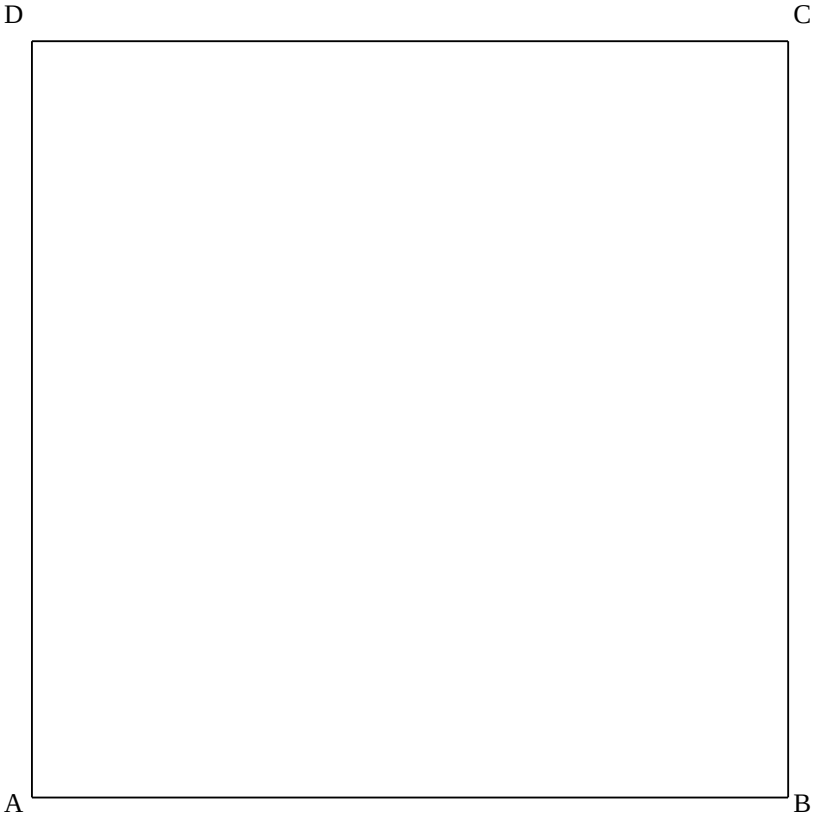

Essai 2 :

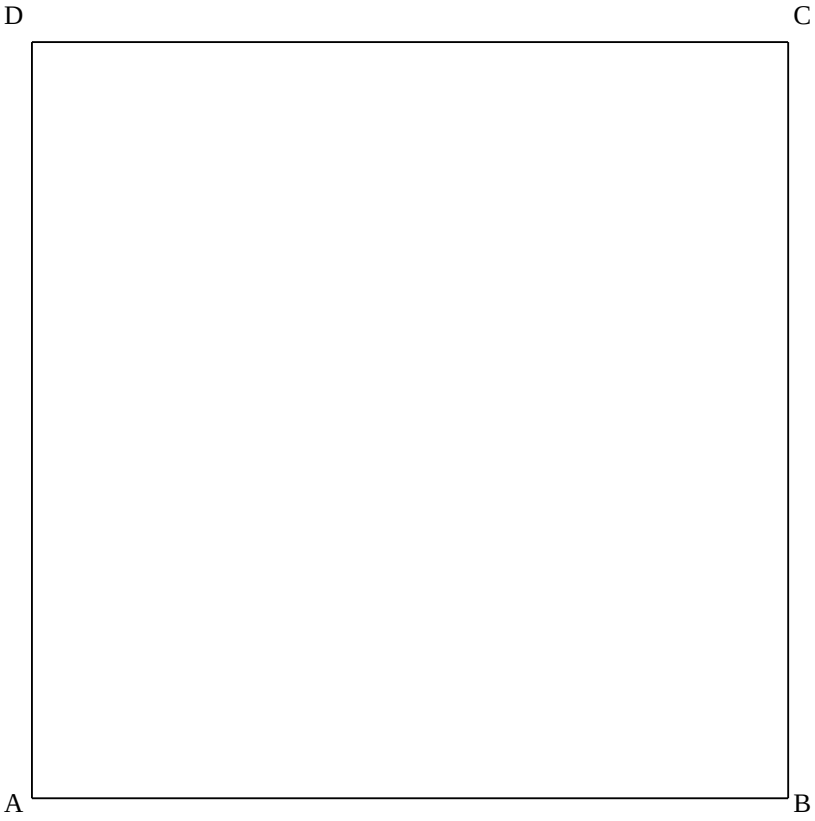

Défi 6

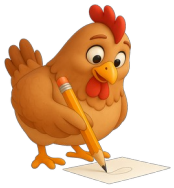

(feuille pour les 6e 1/1)

Nom **Prénom**

Classe

Consigne :

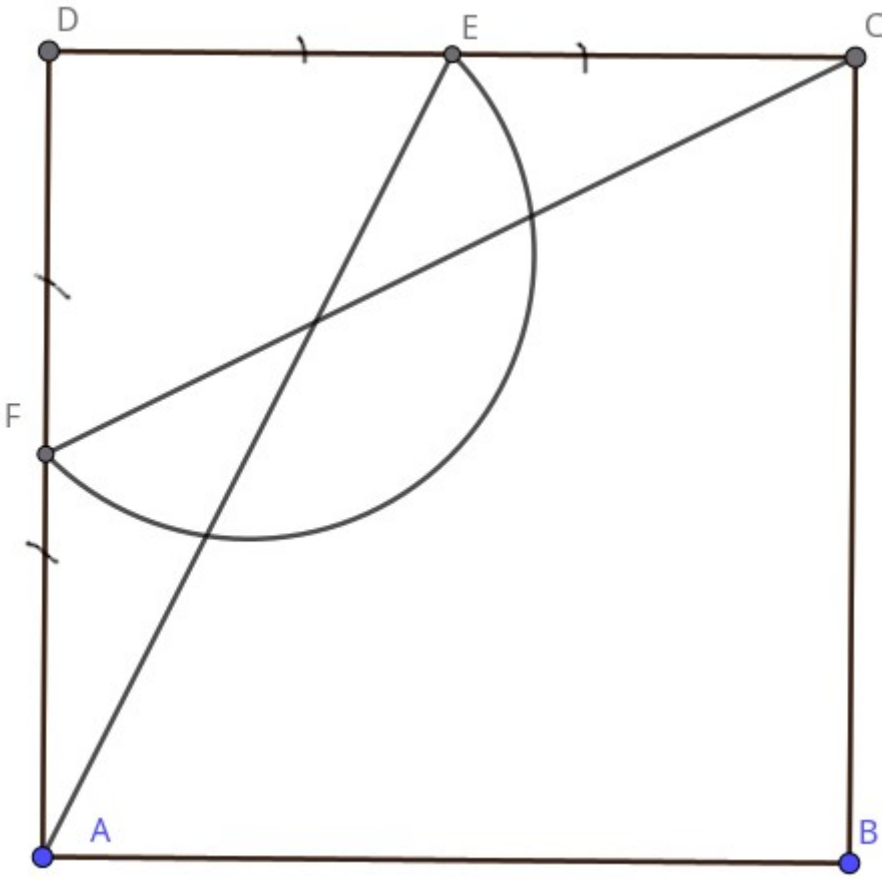

Voici une figure,

tu vas devoir écrire un programme de construction pour que les élèves de CM2 puissent construire exactement cette figure dans un carré de 10 cm de côté.

Défi 6

(feuille pour les CM2 1/2)

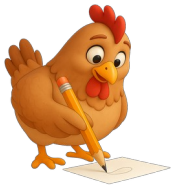

6e	CM2
Nom **prénom** **Classe**	**Nom** **prénom** **Ecole**

Programme de construction :

……

……

……

……

……

……

……

……

……

……

……

……

……

……

……

……

……

……

Défi 6

(feuille pour les CM2 2/2)

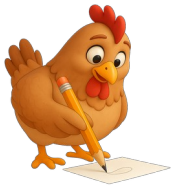

Essai 1 :

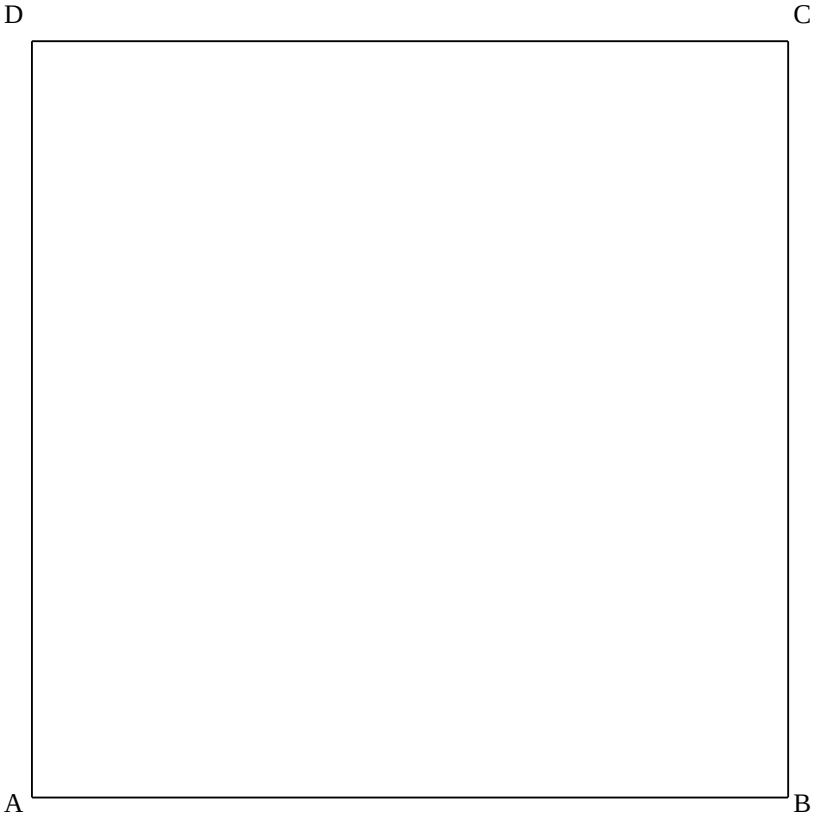

Essai 2 :

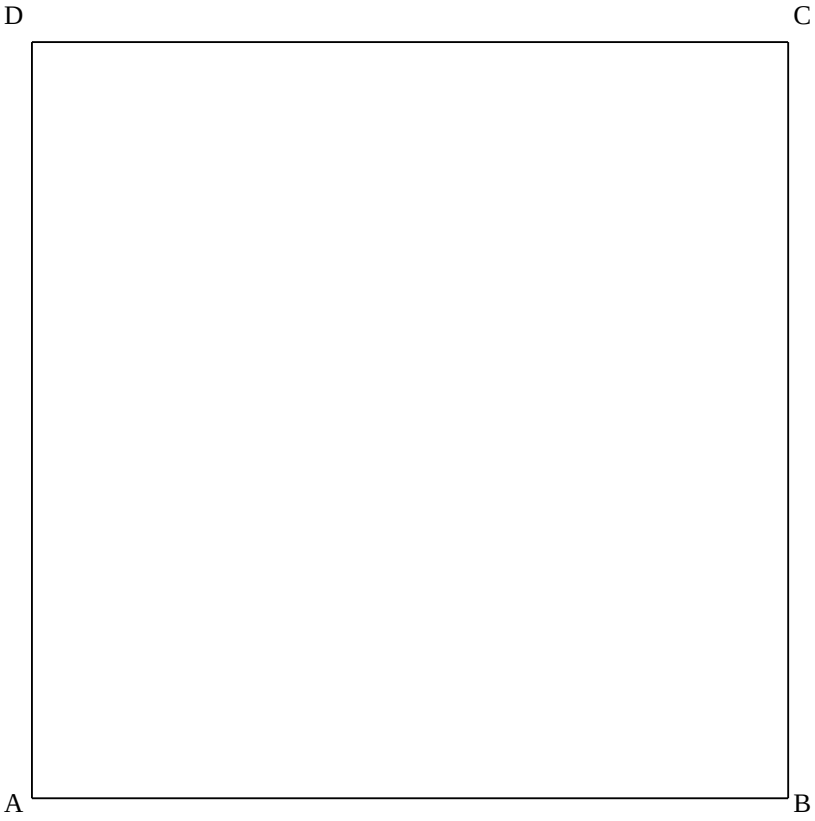

Défi 7

(feuille pour les 6e 1/1)

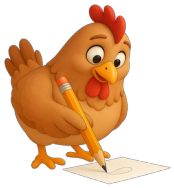

Nom **Prénom**

Classe

Consigne :

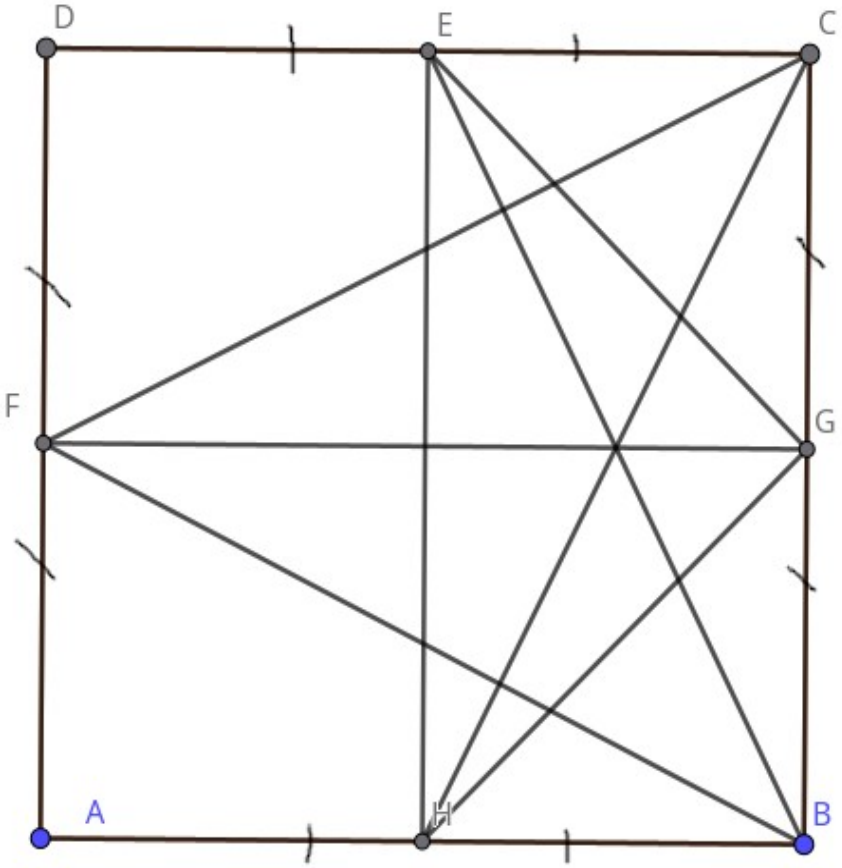

Voici une figure,

tu vas devoir écrire un programme de construction pour que les élèves de CM2 puissent construire exactement cette figure dans un carré de 10 cm de côté.

Défi 7

(feuille pour les CM2 1/2)

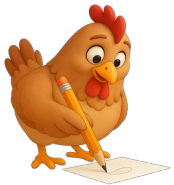

6e	CM2
Nom **prénom** **Classe**	**Nom** **prénom** **Ecole**

Programme de construction :

……

……

……

……

……

……

……

……

……

……

……

……

……

……

……

……

……

……

……

Défi 7

(feuille pour les CM2 2/2)

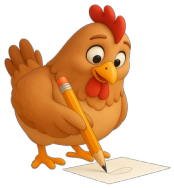

Essai 1 :

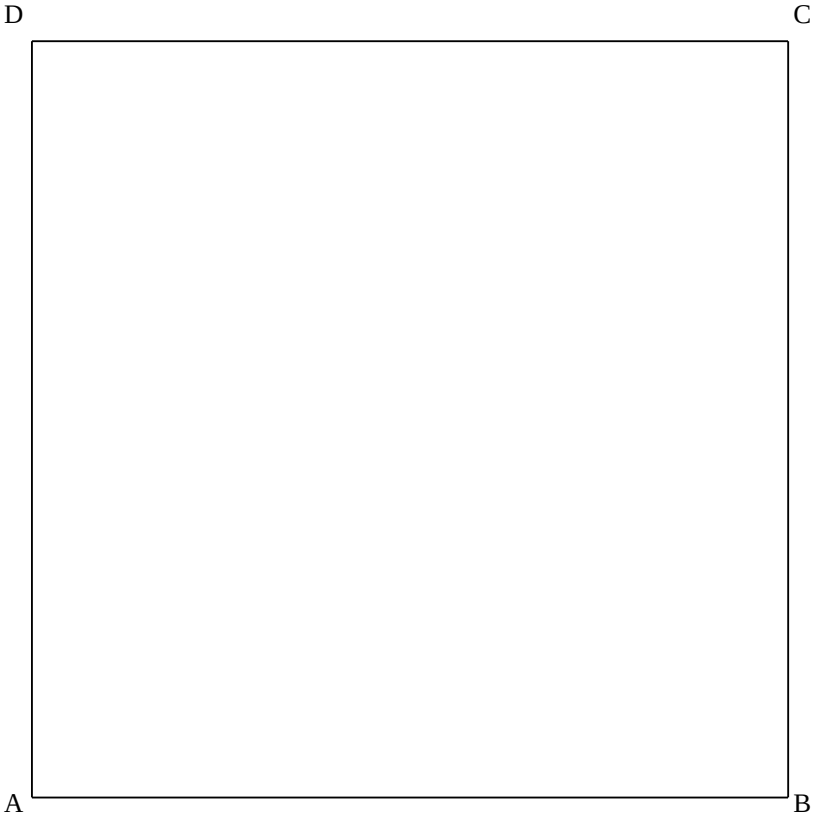

Essai 2 :

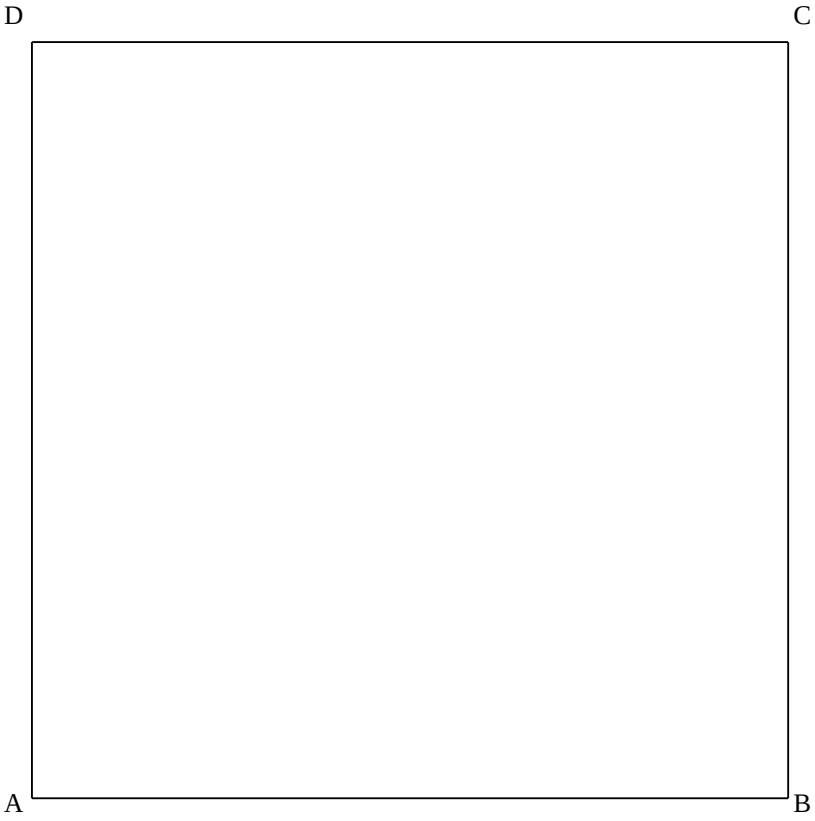

Défi 8

(feuille pour les 6e 1/1)

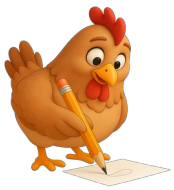

Nom **Prénom**

Classe

Consigne :

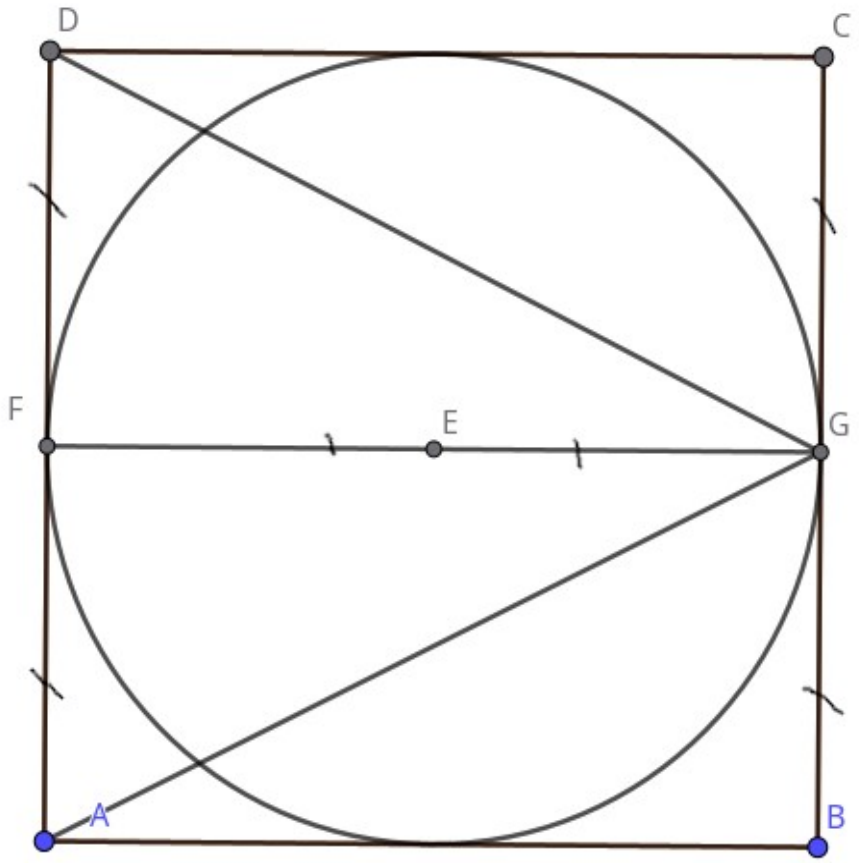

Voici une figure,

tu vas devoir écrire un programme de construction pour que les élèves de CM2 puissent construire exactement cette figure dans un carré de 10 cm de côté.

Défi 8

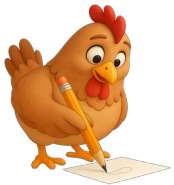

(feuille pour les CM2 1/2)

6e	CM2
Nom **prénom** **Classe**	**Nom** **prénom** **Ecole**

Programme de construction :

……

……

……

……

……

……

……

……

……

……

……

……

……

……

……

……

……

……

Défi 8

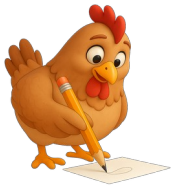

(feuille pour les CM2 2/2)

Essai 1 :

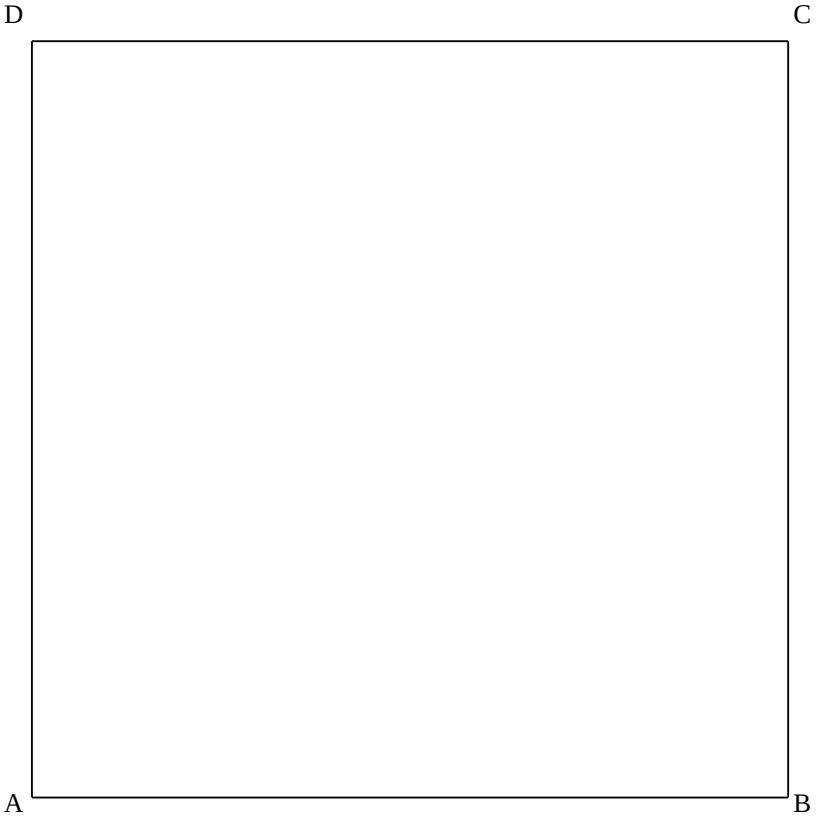

Essai 2 :

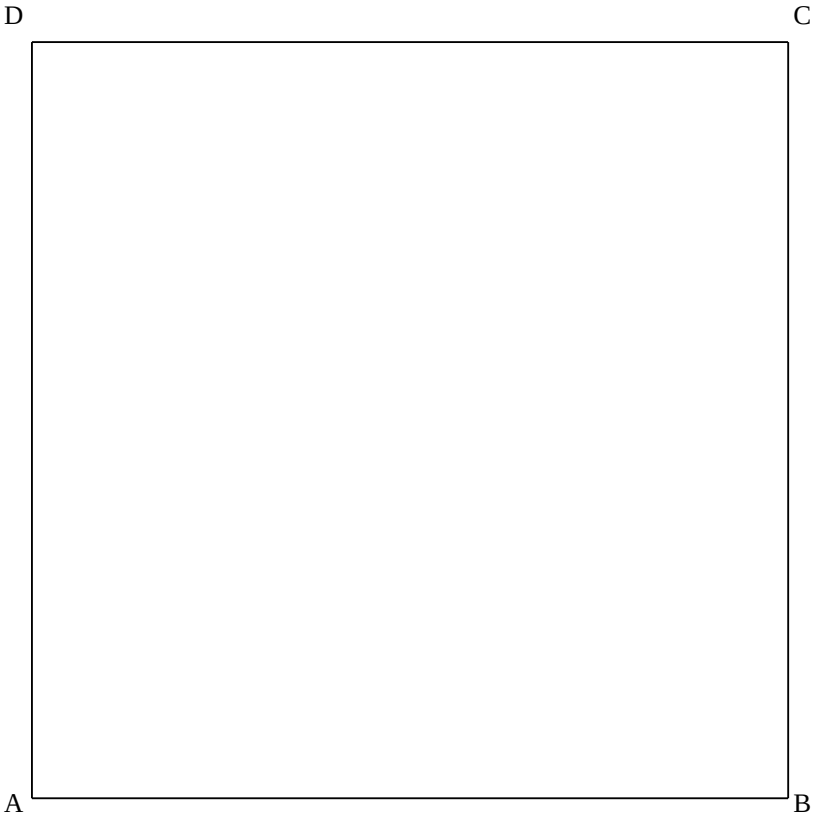

Défi 9

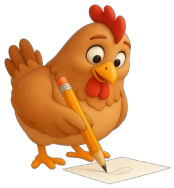

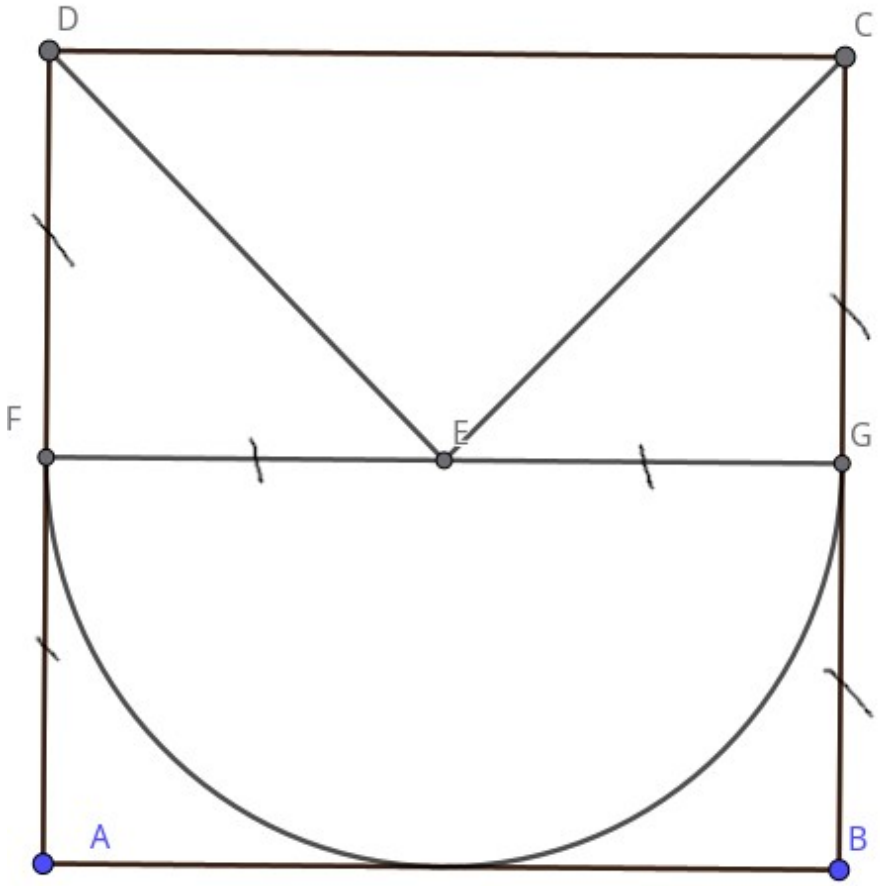

(feuille pour les 6e 1/1)

Nom **Prénom**

Classe

Consigne :

Voici une figure,

tu vas devoir écrire un programme de construction pour que les élèves de CM2 puissent construire exactement cette figure dans un carré de 10 cm de côté.

Défi 9

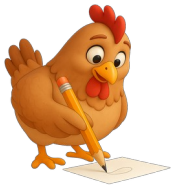

(feuille pour les CM2 1/2)

6e	CM2
Nom **prénom** **Classe**	**Nom** **prénom** **Ecole**

Programme de construction :

……

……

……

……

……

……

……

……

……

……

……

……

……

……

……

……

……

……

……

Défi 9

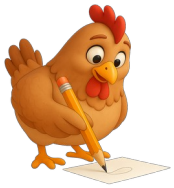

(feuille pour les CM2 2/2)

Essai 1 :

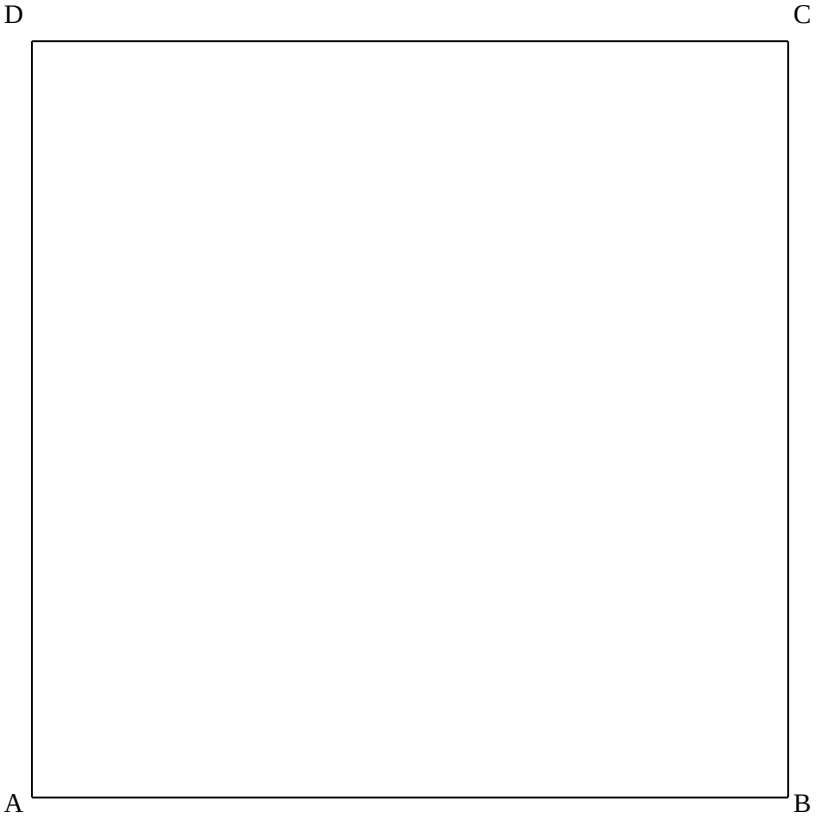

Essai 2 :

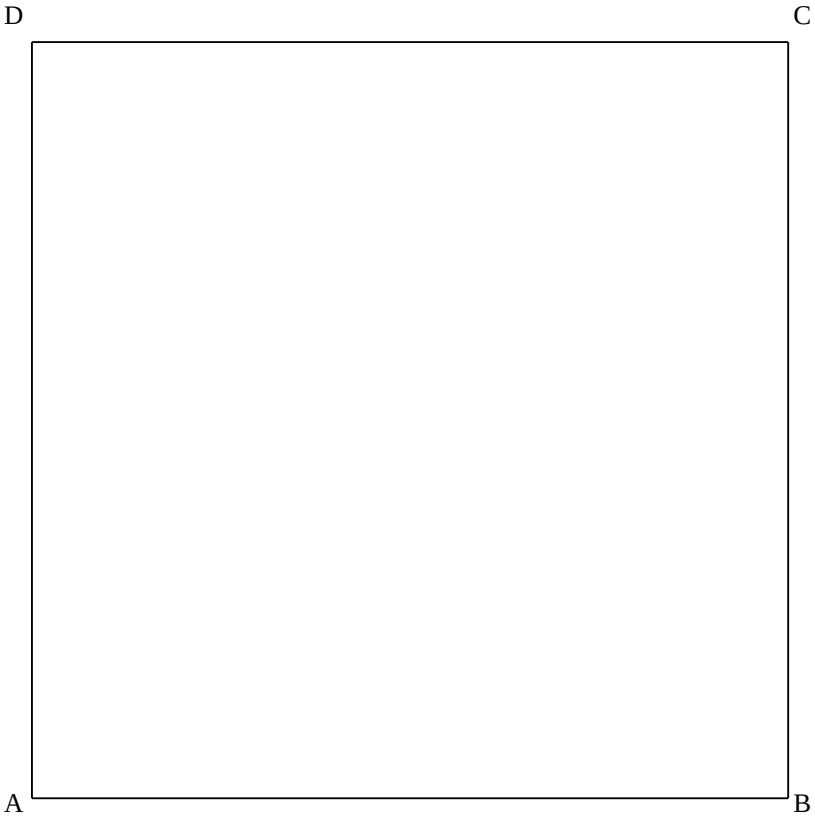

Défi 10

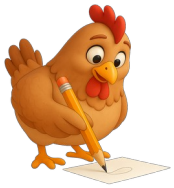

(feuille pour les 6e 1/1)

Nom **Prénom**

Classe

Consigne :

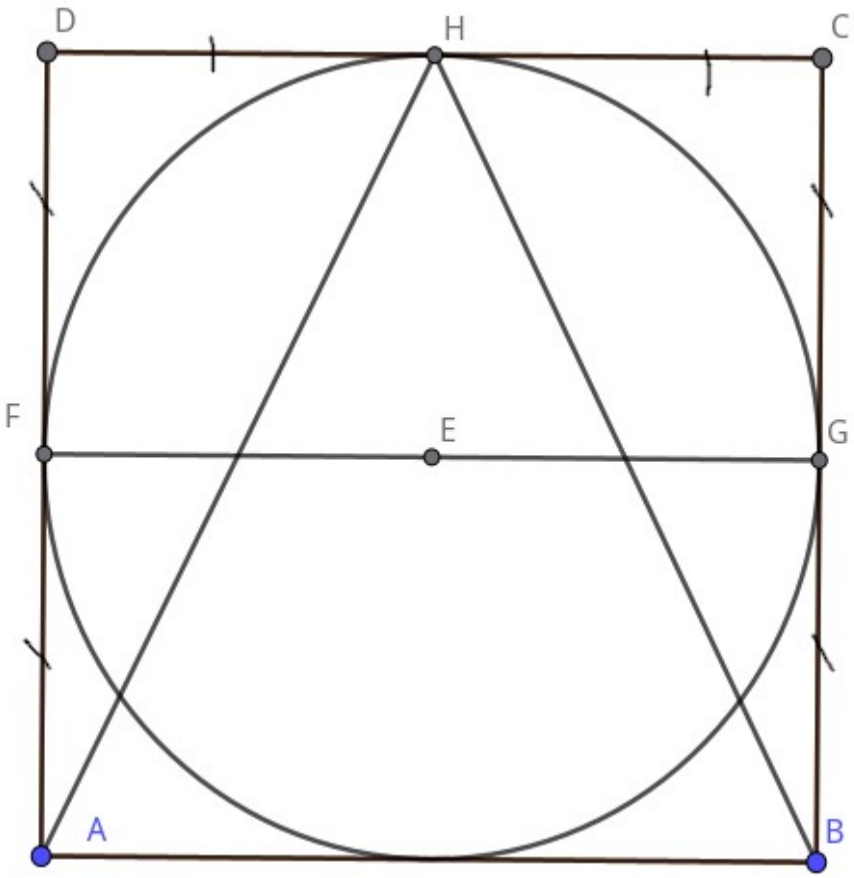

Voici une figure,

tu vas devoir écrire un programme de construction pour que les élèves de CM2 puissent construire exactement cette figure dans un carré de 10 cm de côté.

Défi 10

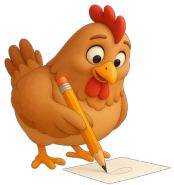

(feuille pour les CM2 1/2)

6e	CM2
Nom **prénom** **Classe**	**Nom** **prénom** **Ecole**

Programme de construction :

……

……

……

……

……

……

……

……

……

……

……

……

……

……

……

……

……

……

……

Défi 10

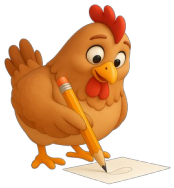

(feuille pour les CM2 2/2)

Essai 1 :

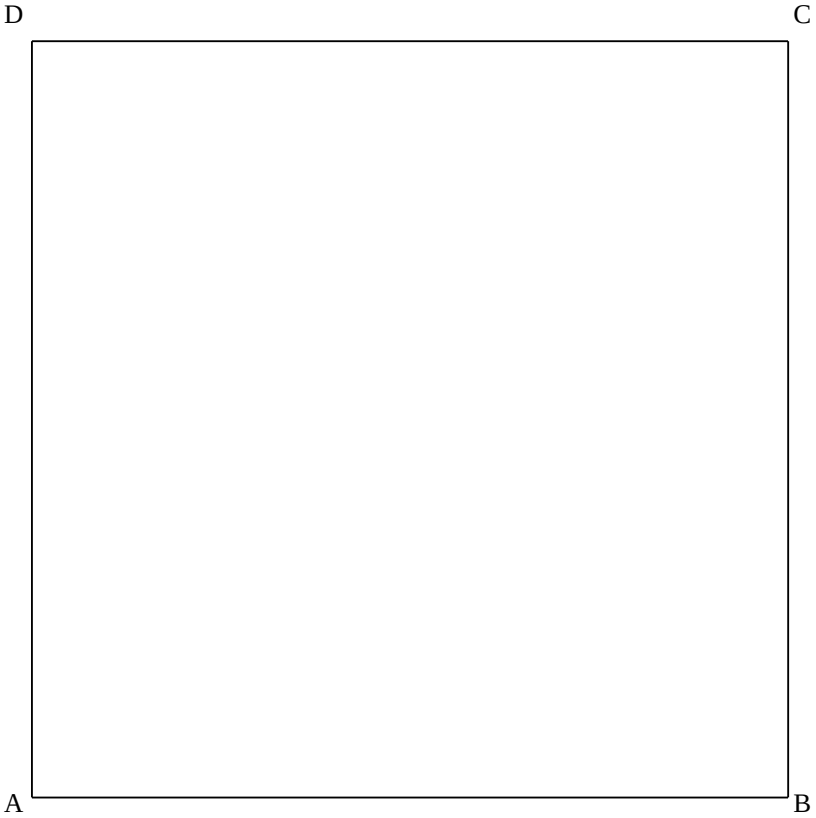

Essai 2 :

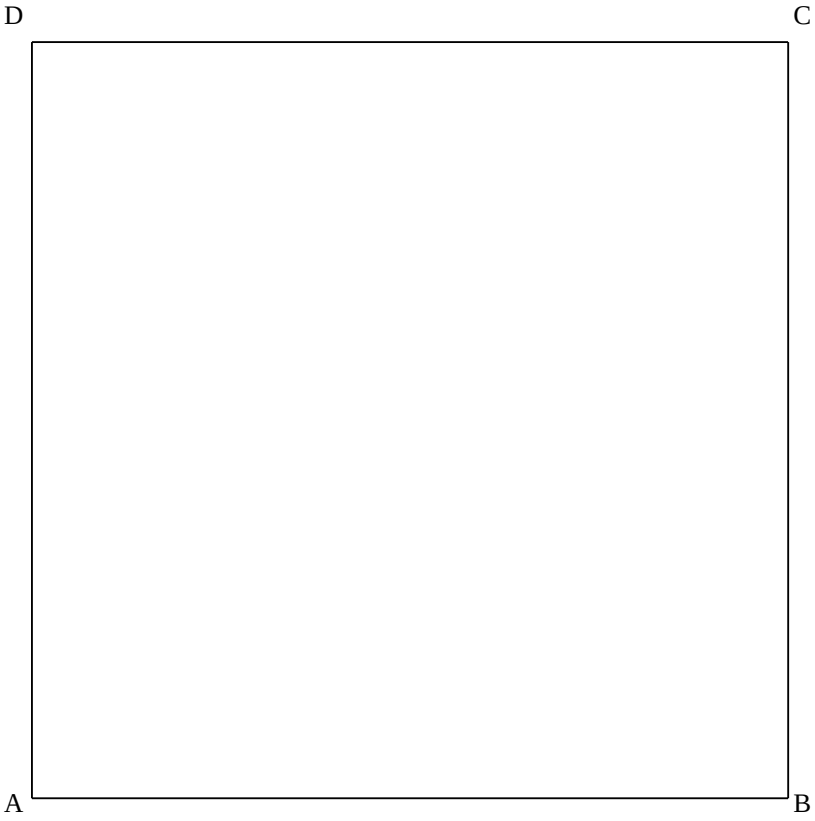

Défi 11

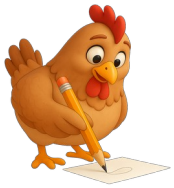

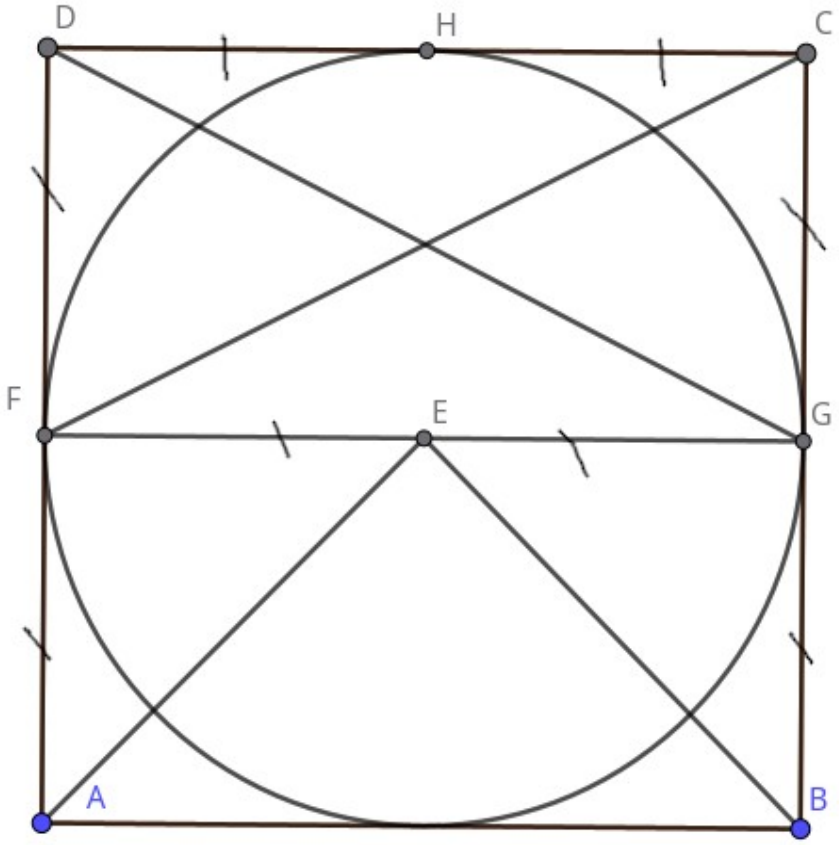

(feuille pour les 6e 1/1)

Nom **Prénom**

Classe

Consigne :

Voici une figure,

tu vas devoir écrire un programme de construction pour que les élèves de CM2 puissent construire exactement cette figure dans un carré de 10 cm de côté.

(feuille pour les CM2 1/2)

6e	CM2
Nom **prénom** **Classe**	**Nom** **prénom** **Ecole**

Programme de construction :

……

……

……

……

……

……

……

……

……

……

……

……

……

……

……

……

……

……

……

Défi 11

(feuille pour les CM2 2/2)

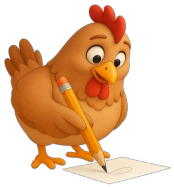

Essai 1 :

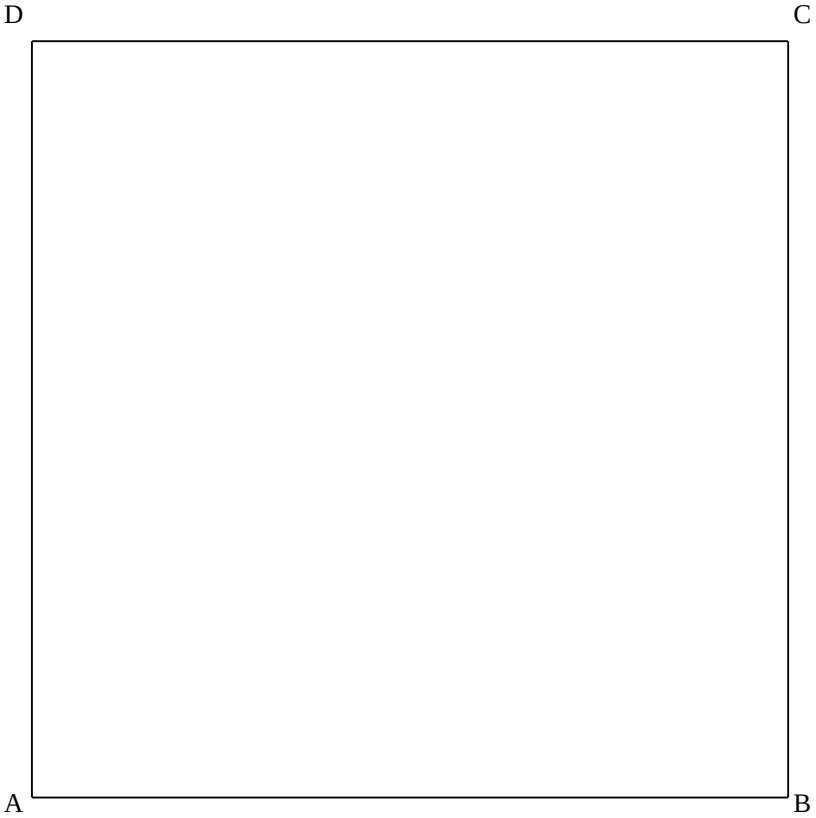

Essai 2 :

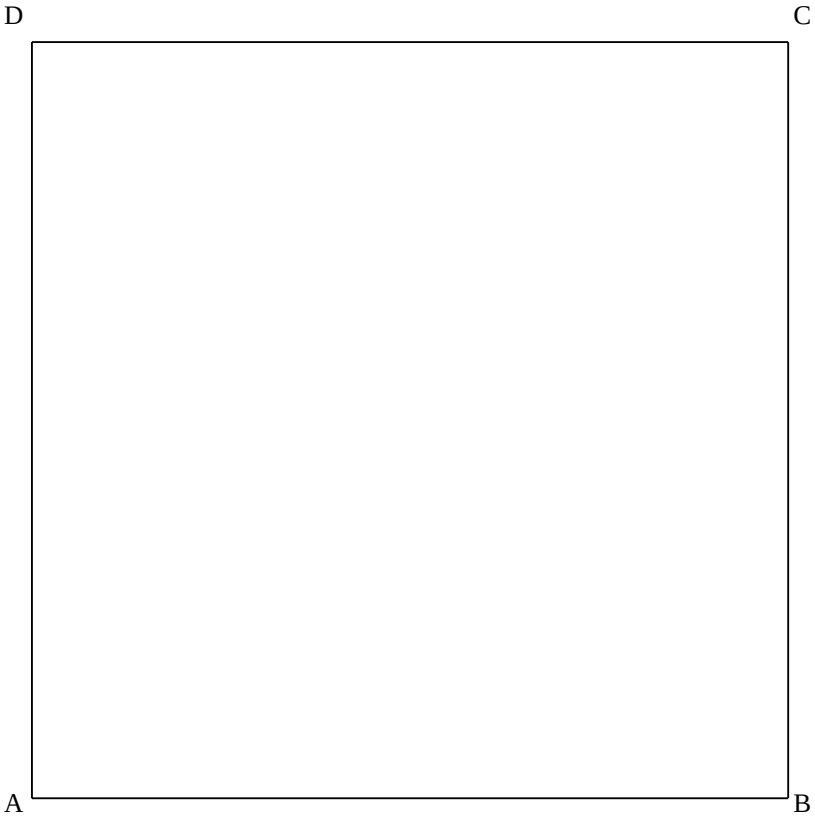

Défi 12

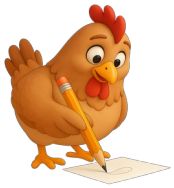

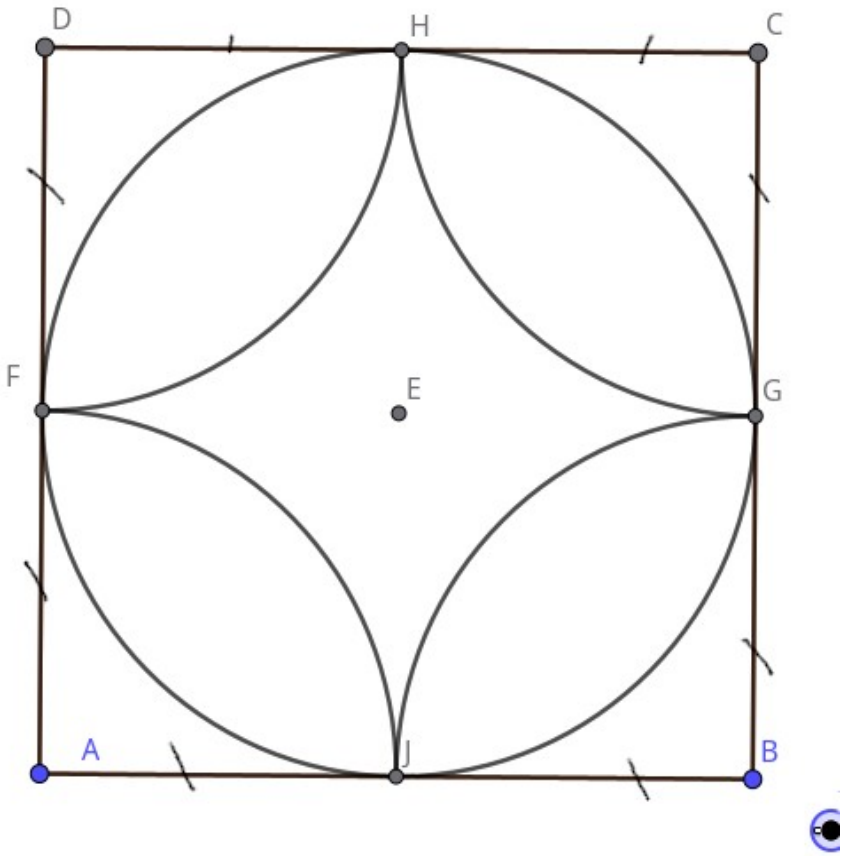

(feuille pour les 6e 1/1)

Nom **Prénom**

Classe

Consigne :

Voici une figure,

tu vas devoir écrire un programme de construction pour que les élèves de CM2 puissent construire exactement cette figure dans un carré de 10 cm de côté.

Défi 12

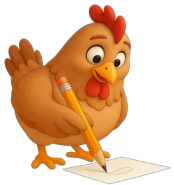

(feuille pour les CM2 1/2)

6e	CM2
Nom **prénom** **Classe**	**Nom** **prénom** **Ecole**

Programme de construction :

……

……

……

……

……

……

……

……

……

……

……

……

……

……

……

……

……

……

……

Défi 12

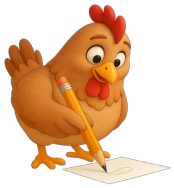

(feuille pour les CM2 2/2)

Essai 1 :

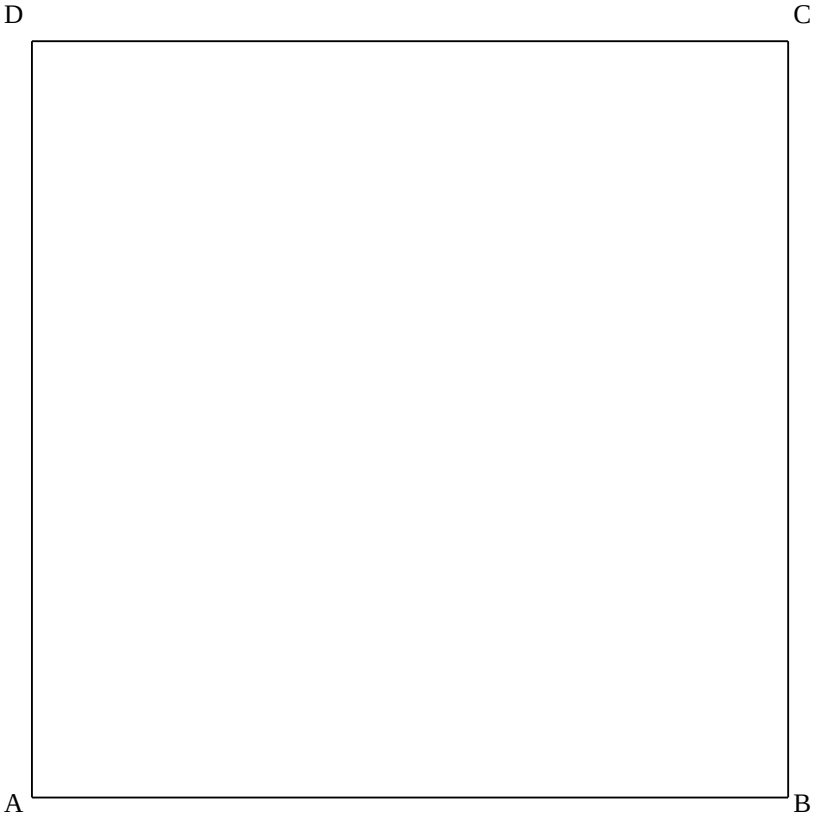

Essai 2 :

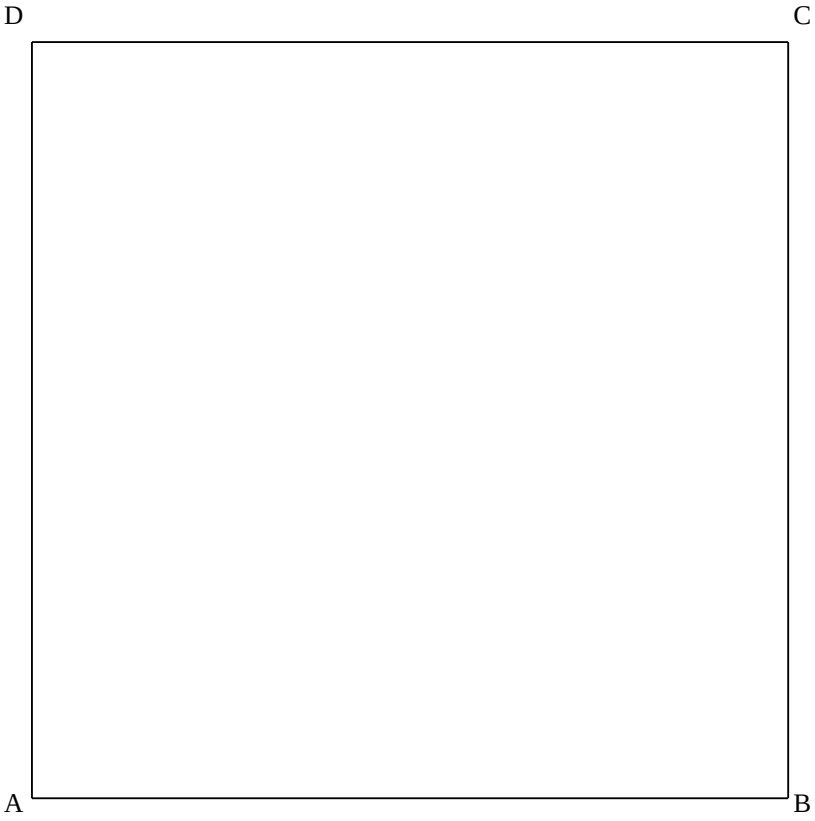

Défi 13

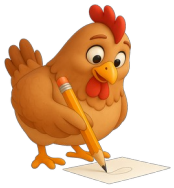

(feuille pour les 6e 1/1)

Nom **Prénom**

Classe

Consigne :

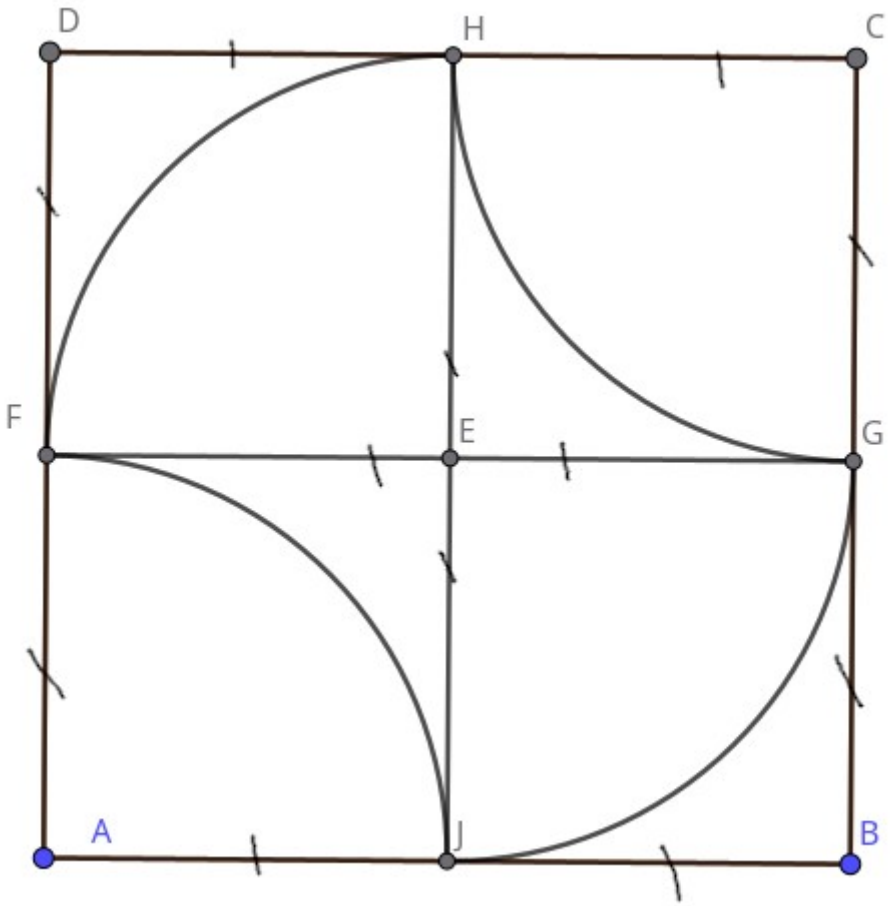

Voici une figure,

tu vas devoir écrire un programme de construction pour que les élèves de CM2 puissent construire exactement cette figure dans un carré de 10 cm de côté.

Défi 13

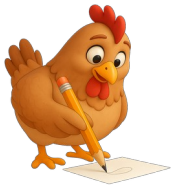

(feuille pour les CM2 1/2)

6e	CM2
Nom **prénom** **Classe**	**Nom** **prénom** **Ecole**

Programme de construction :

……

……

……

……

……

……

……

……

……

……

……

……

……

……

……

……

……

……

Défi 13

(feuille pour les CM2 2/2)

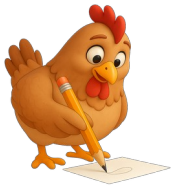

Essai 1 :

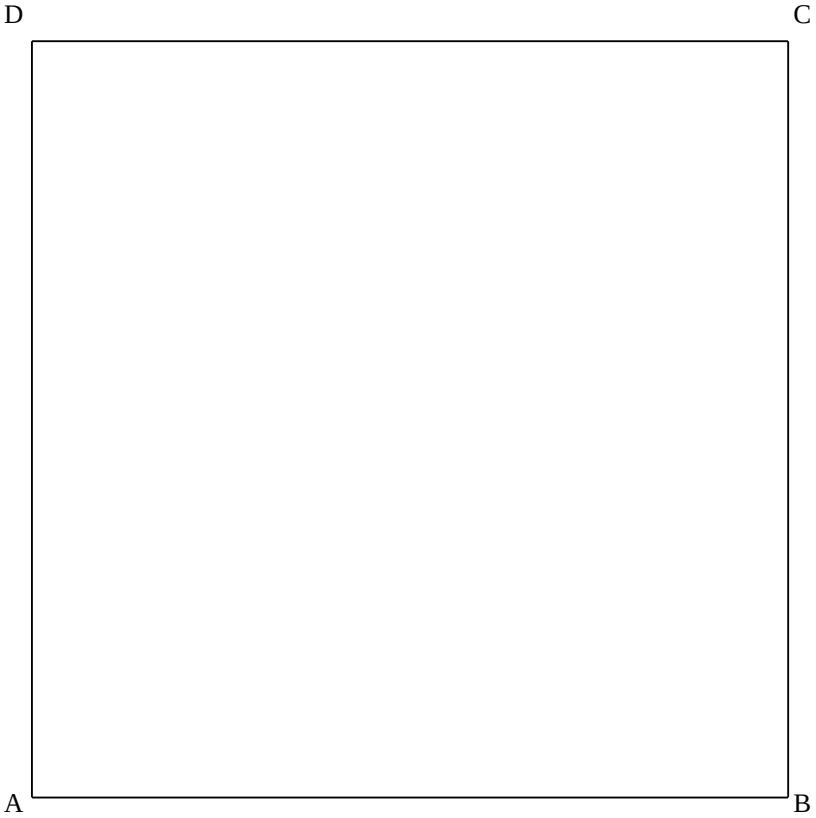

Essai 2 :

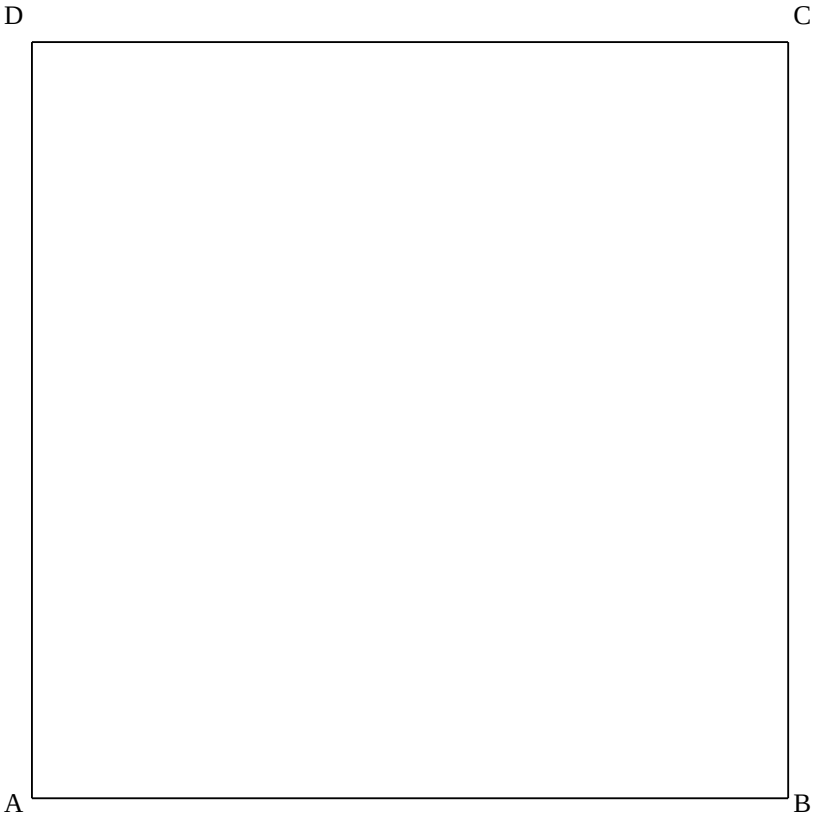

Défi 14

(feuille pour les 6e 1/1)

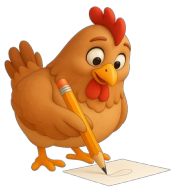

Nom **Prénom**

Classe

Consigne :

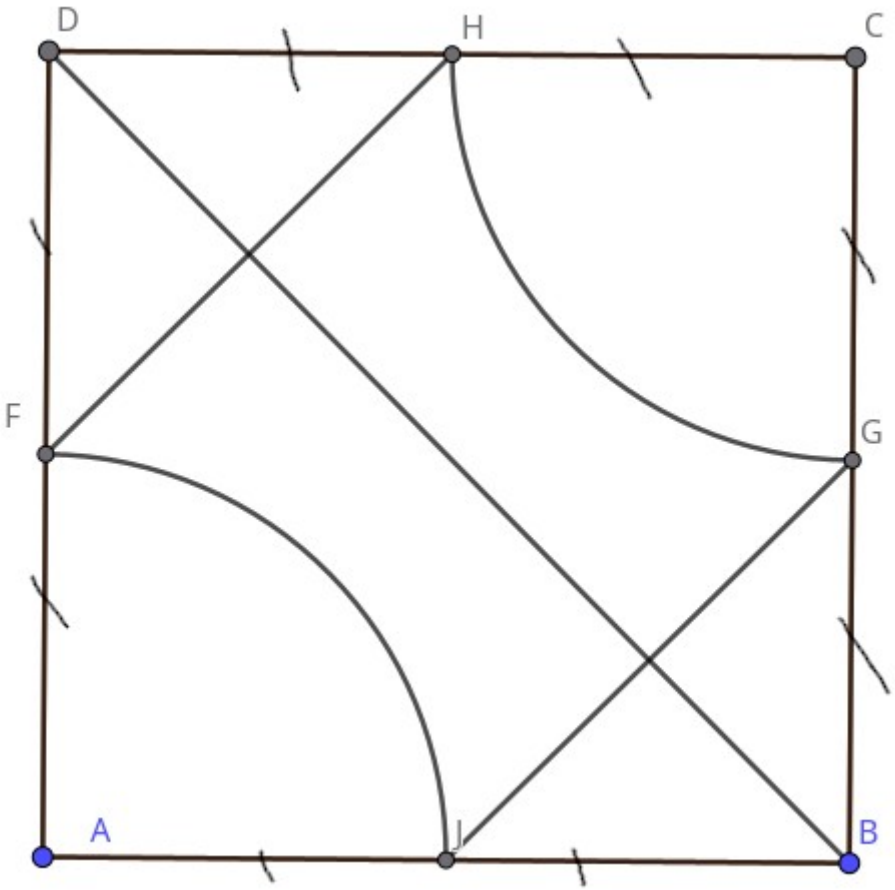

Voici une figure,

tu vas devoir écrire un programme de construction pour que les élèves de CM2 puissent construire exactement cette figure dans un carré de 10 cm de côté.

Défi 14

(feuille pour les CM2 1/2)

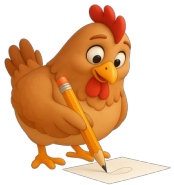

6e	CM2
Nom **prénom** **Classe**	**Nom** **prénom** **Ecole**

Programme de construction :

……

……

……

……

……

……

……

……

……

……

……

……

……

……

……

……

……

……

……

Défi 14

(feuille pour les CM2 2/2)

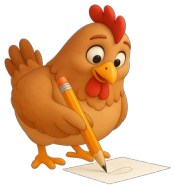

Essai 1 :

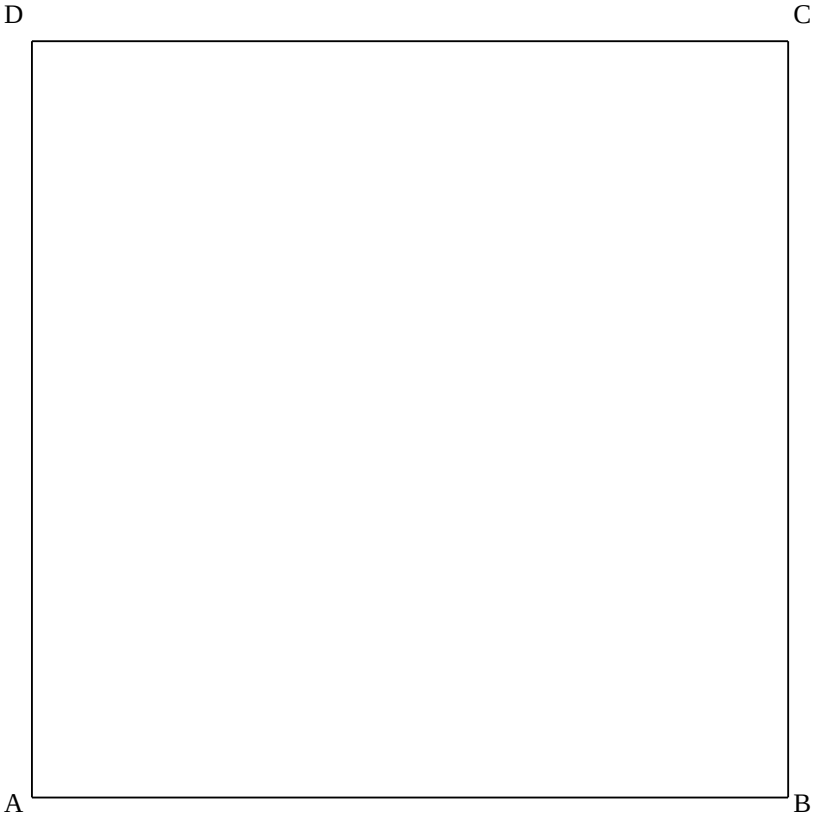

Essai 2 :

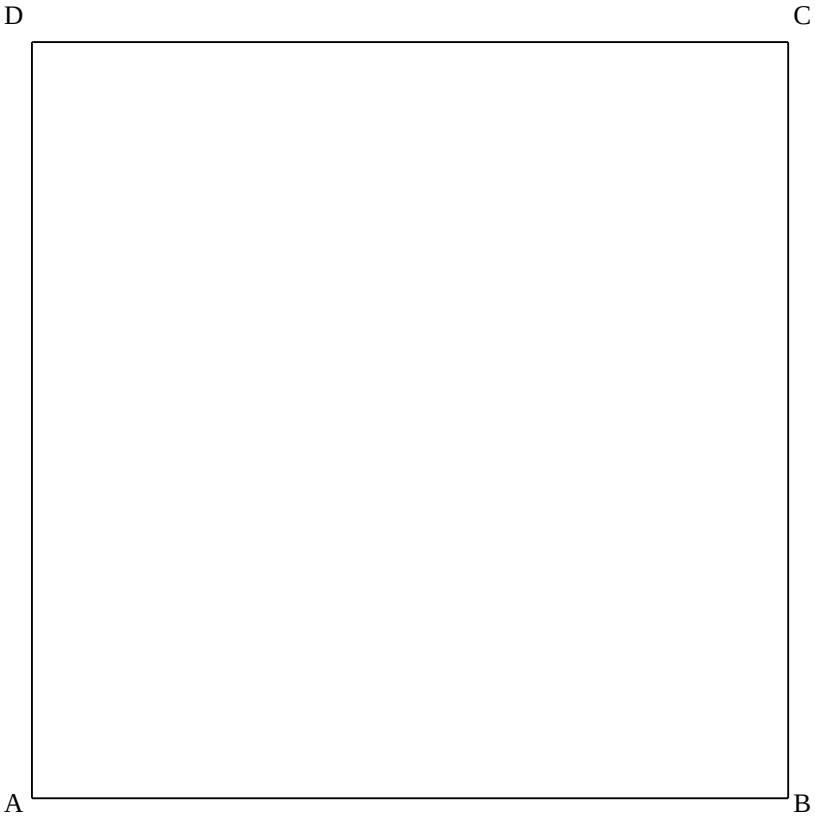